Misiones MATEMÁTICAS

Cuaderno de trabajo

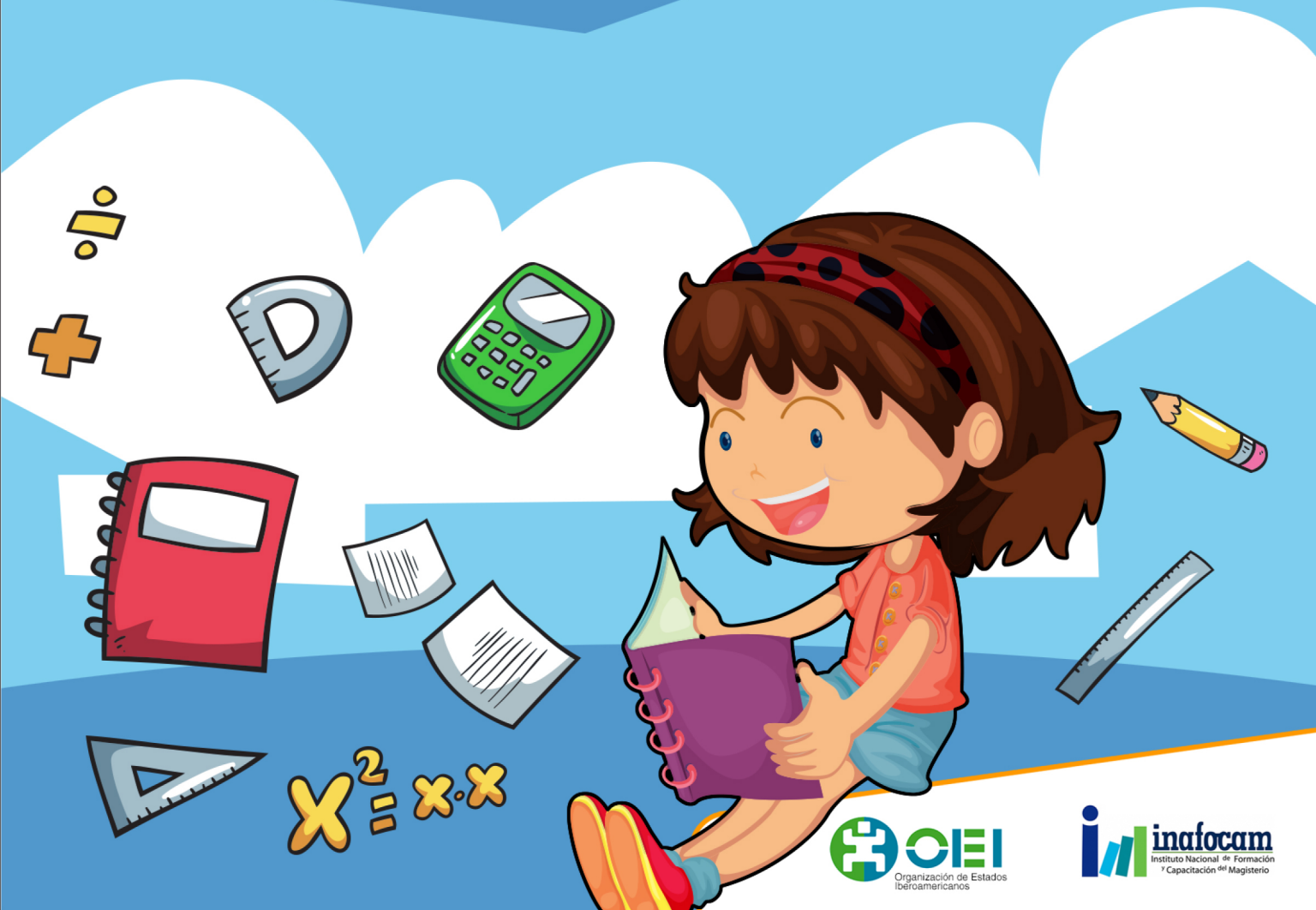

OEI
Organización de Estados Iberoamericanos

inafocam
Instituto Nacional de Formación y Capacitación del Magisterio

**Organización de Estados Iberoamericanos
para la Educación la Ciencia y la Cultura (OEI),
República Dominicana, 2018**

Directora OEI RD
Catalina Andújar

Coordinadora Programas y Proyectos
Analía Rosoli

Título
Misiones Matemáticas, Manual de educadora

ISBN: 978-9945-612-01-1

Autora
Margarita Hensen

Este cuaderno se inscribe dentro del marco de la Estrategia de Formación Continua Centrada en la escuela de Inafocam implementada por OEI en el distrito 17-01 de Yamasá.

Misiones
MATEMÁTICAS

Nombre

Profesor

Curso

1 Misión:
"¿Cuál sigue?"

Completa el patrón. Fijate en las formas y los colores.

1.- 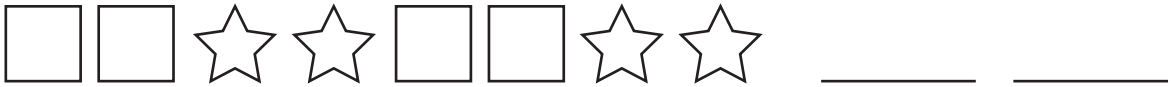

2.- 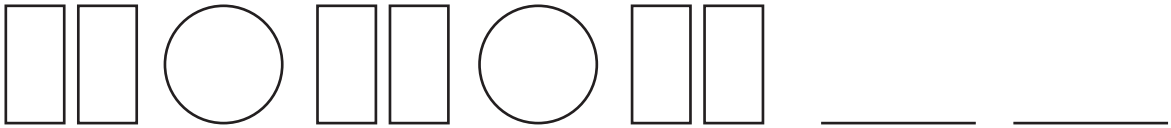

3.- 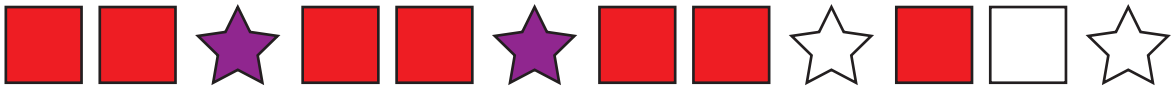

4.- 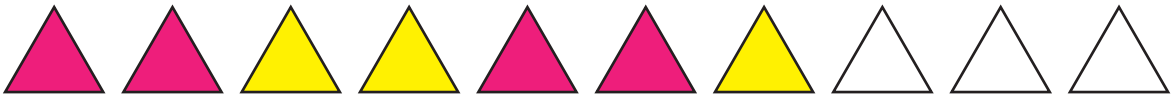

5.- 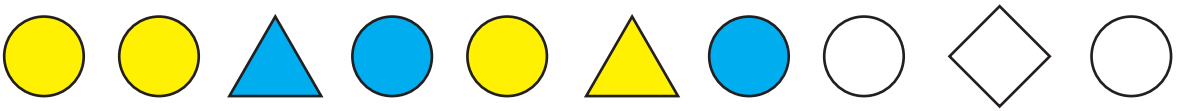

6.- 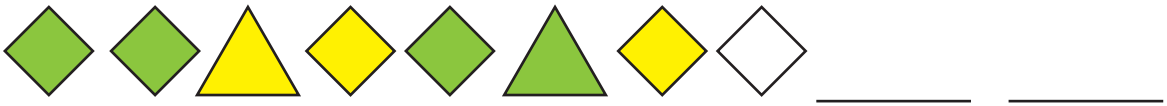

7.- 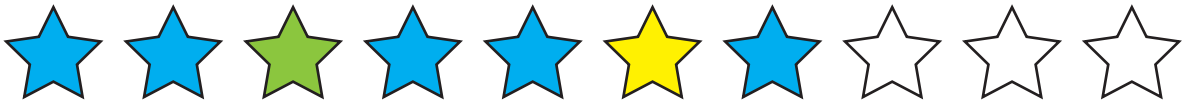

8.- 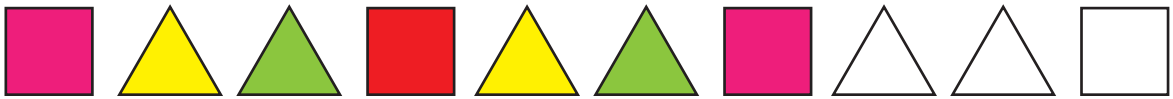

1 Misión: "¿Cuál sigue?"

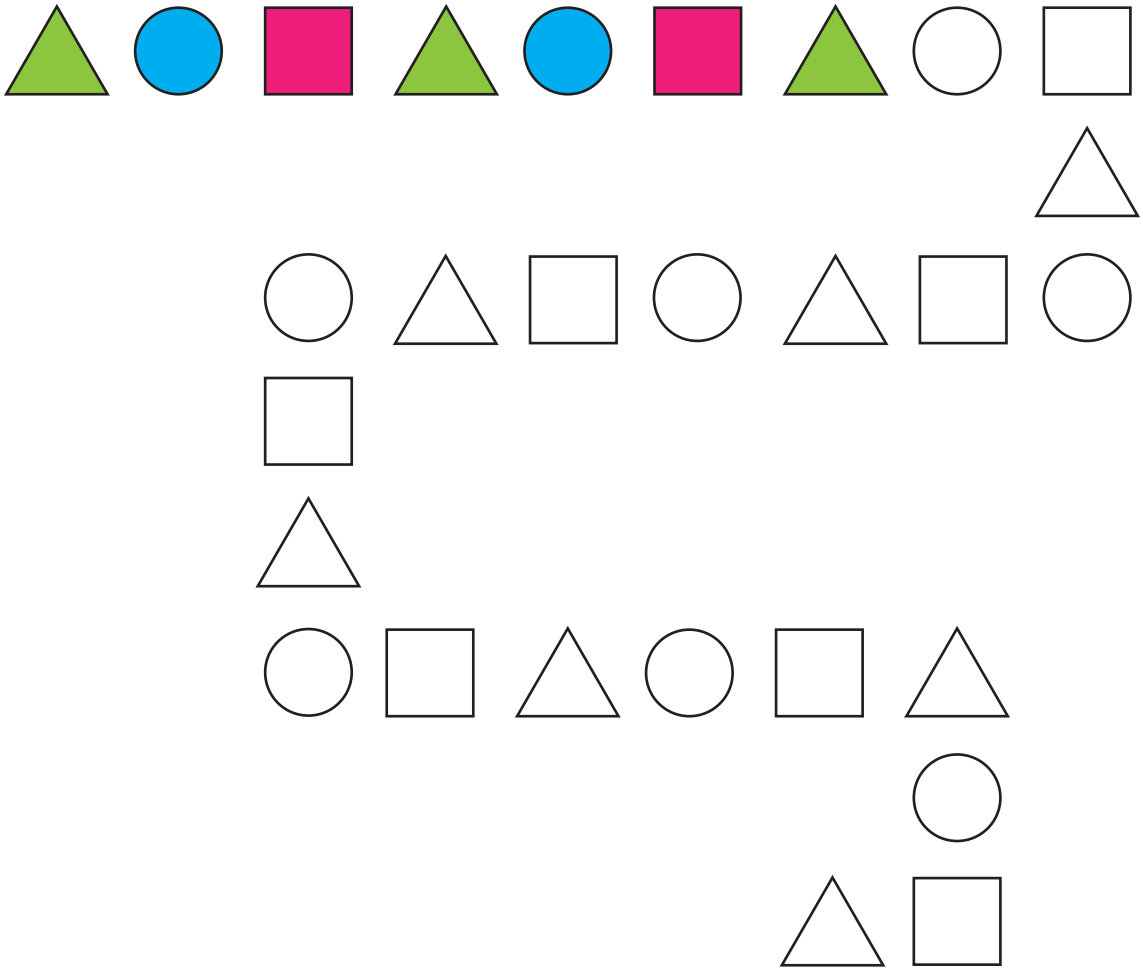

Completa el patrón. Fijate en las formas y los colores.

2 Misión:

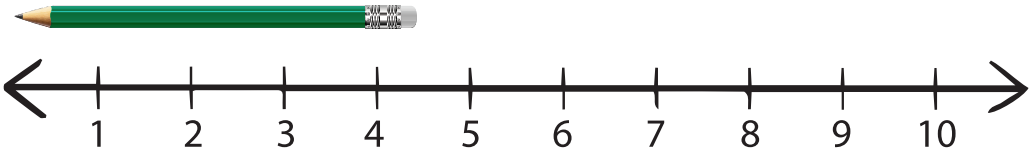

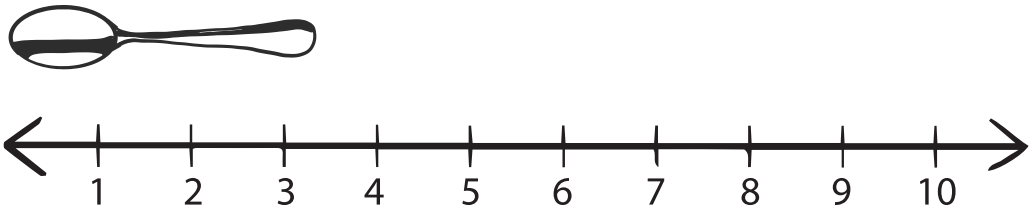

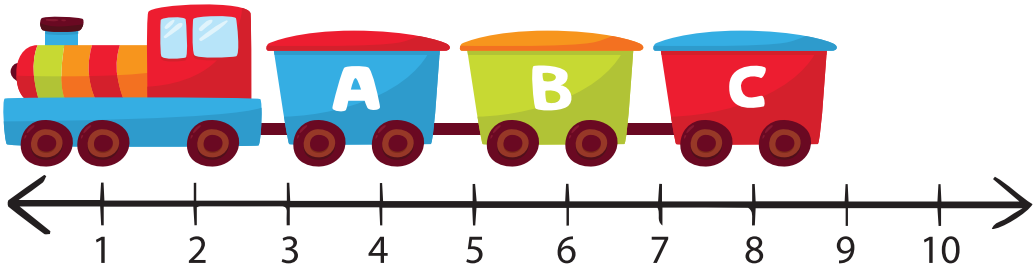

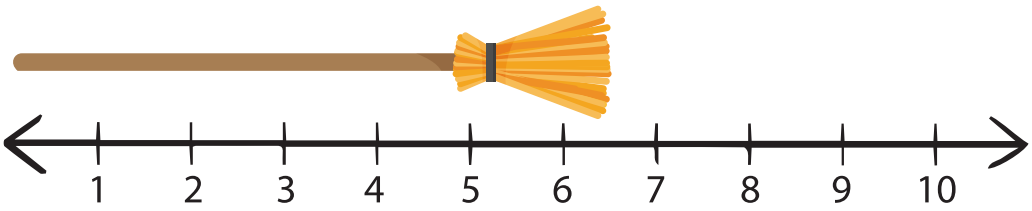

"¿Cuánto mide?"

2 Misión: "¿Cuánto mide?"

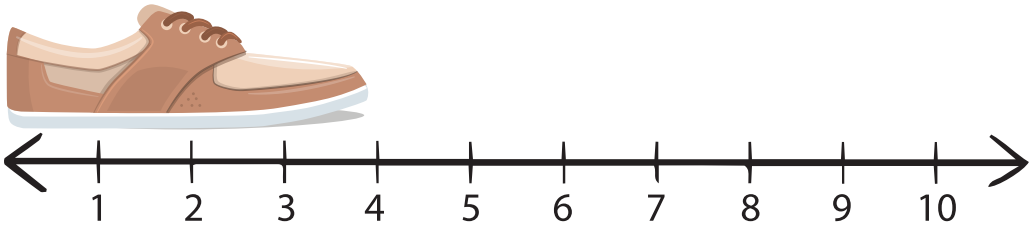

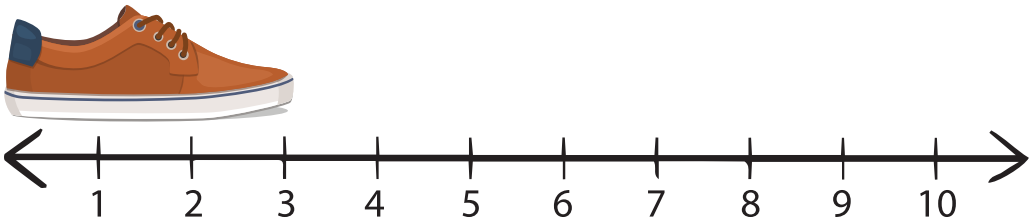

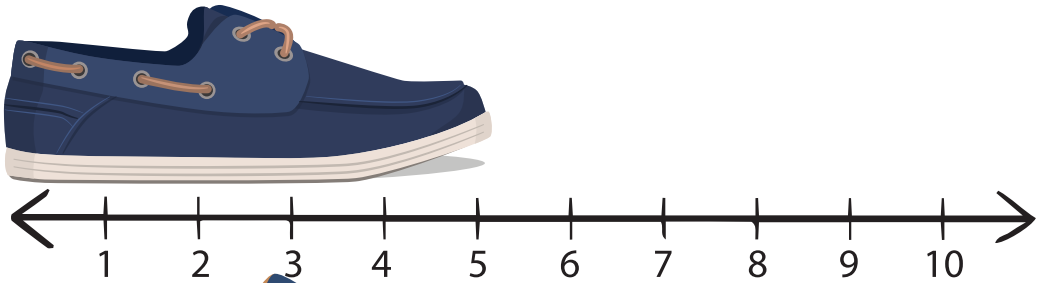

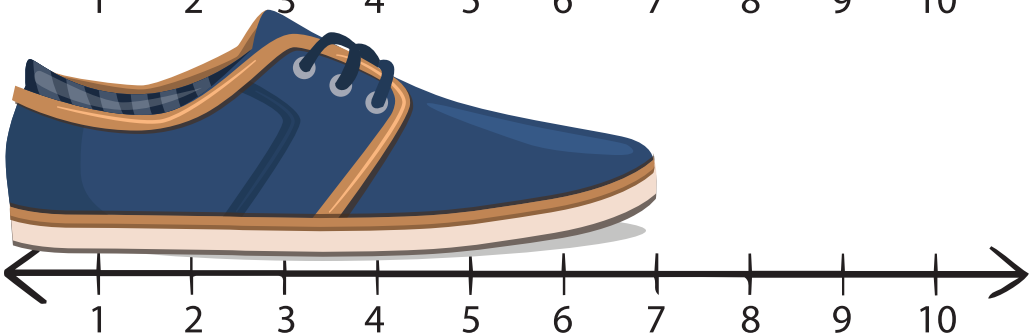

3 Misión:

"Contemos hasta el 20"

1		3		5
		8		10
		13		
16			19	

3 Misión: "Contemos hasta el 20"

Colorea la cantidad indicada

5

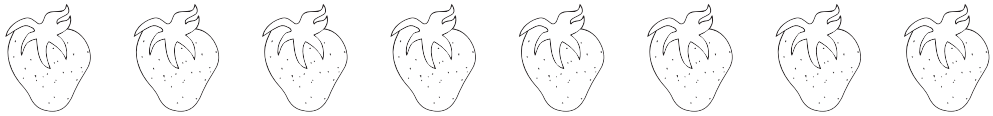

8

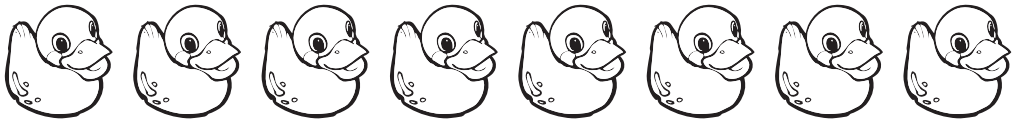

2

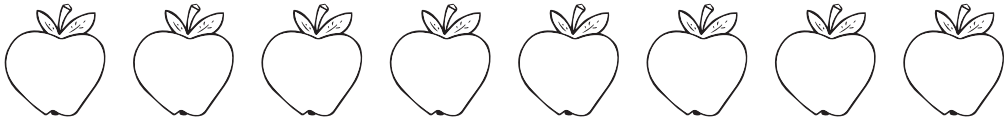

6

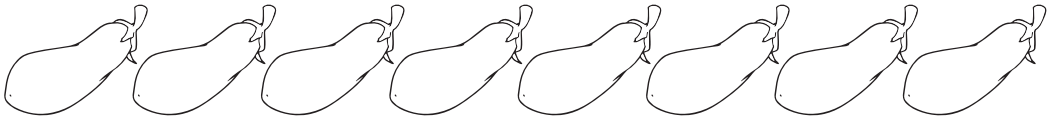

7

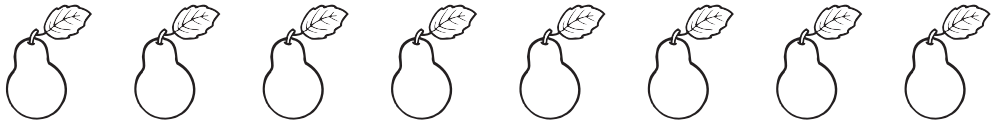

4

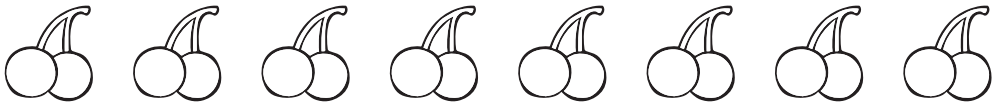

3

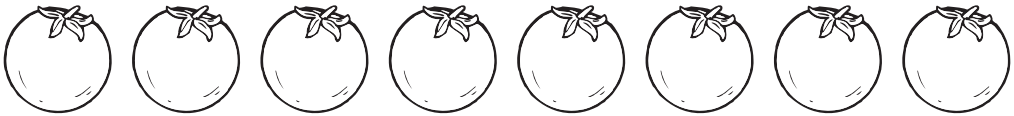

4 Misión:

"¡Vamos de Compra!"

Completa

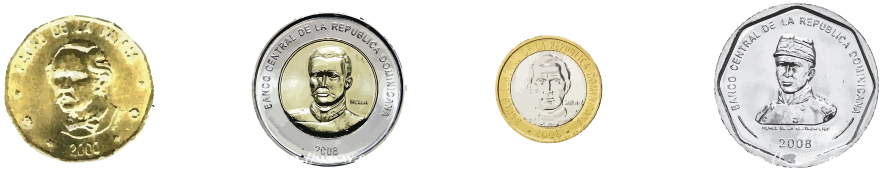

1 10 5 25

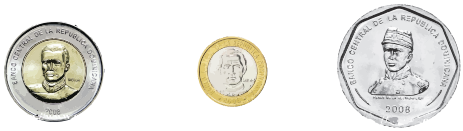

- - - - - - - - - - - - - 40

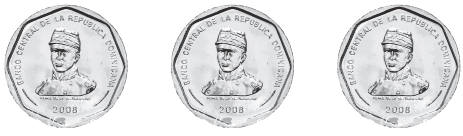

- - - - - - - - - - - - - _____

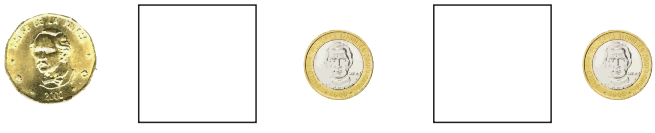

- - - - - - - - - 17

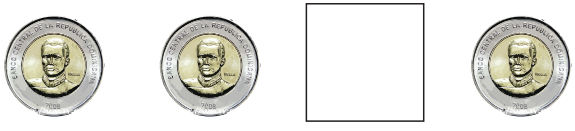

- - - - - - - 65

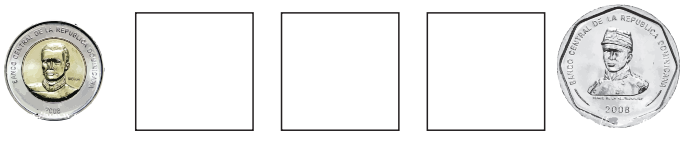

- - - - - - - - 50

4 Misión: "¡Vamos de Compra!"

Encierra en un círculo la cantidad correcta

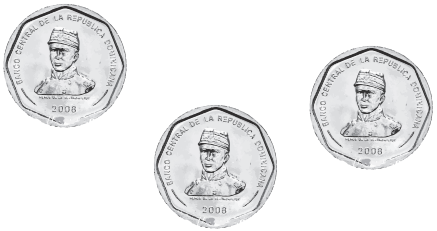	RD$ 75	RD$ 15
	RD$ 52	RD$ 50
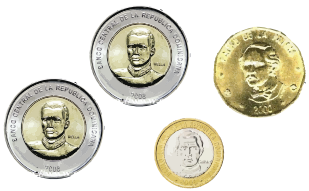	RD$ 75	RD$ 15
	RD$ 52	RD$ 50
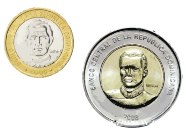	RD$ 75	RD$ 15
	RD$ 52	RD$ 50
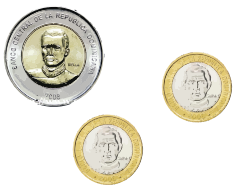	RD$ 75	RD$ 15
	RD$ 52	RD$ 50

5 Misión:
Odenar por color y forma

Recorta y pega objetos del mismo color

5 Misión: "Odenar por color y forma"

Recorta y pega objetos con formas similares

6 Misión:

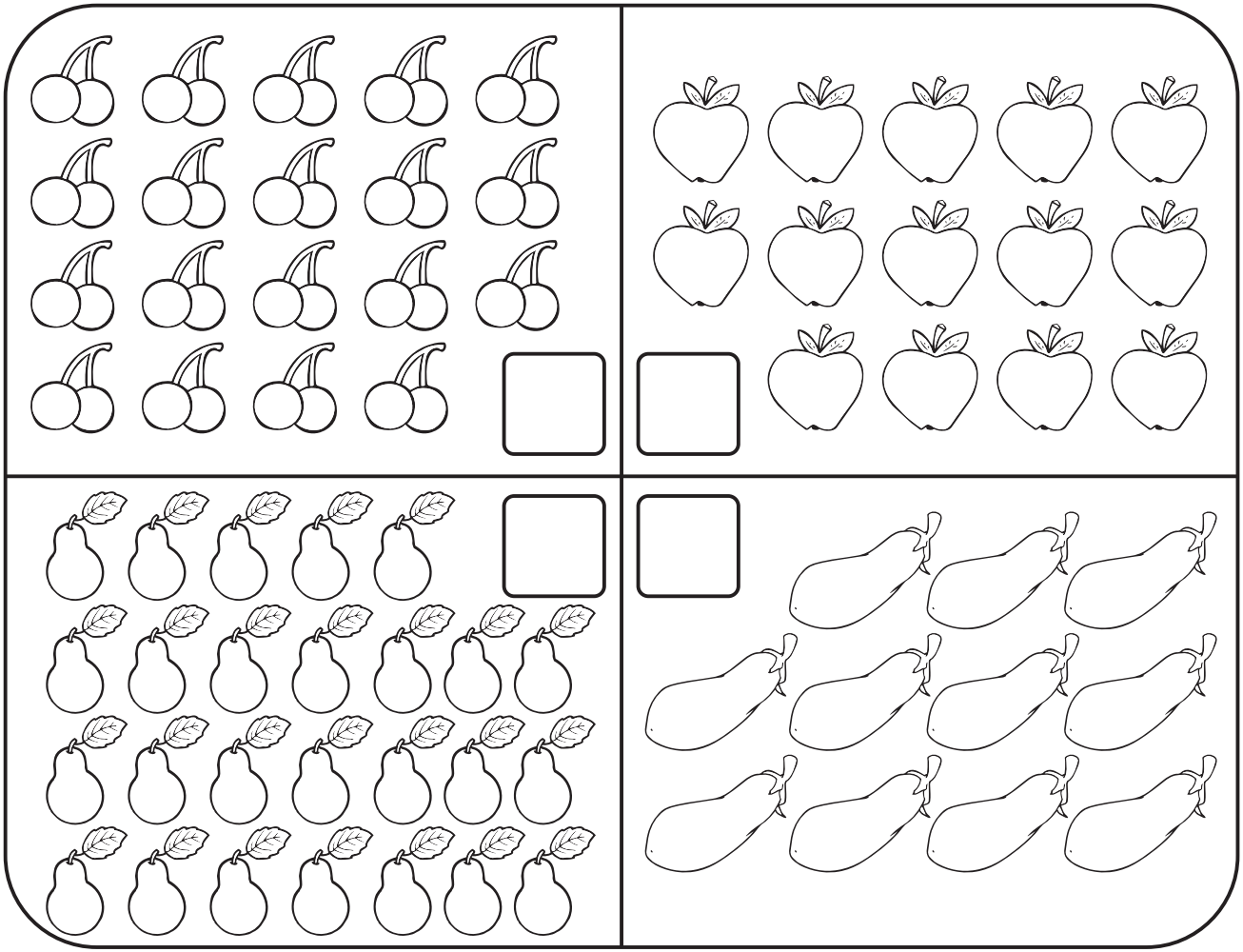

"Autor de Números"

Cuenta, anota y colorea el número indicado

6 Misión: "Autor de Números"

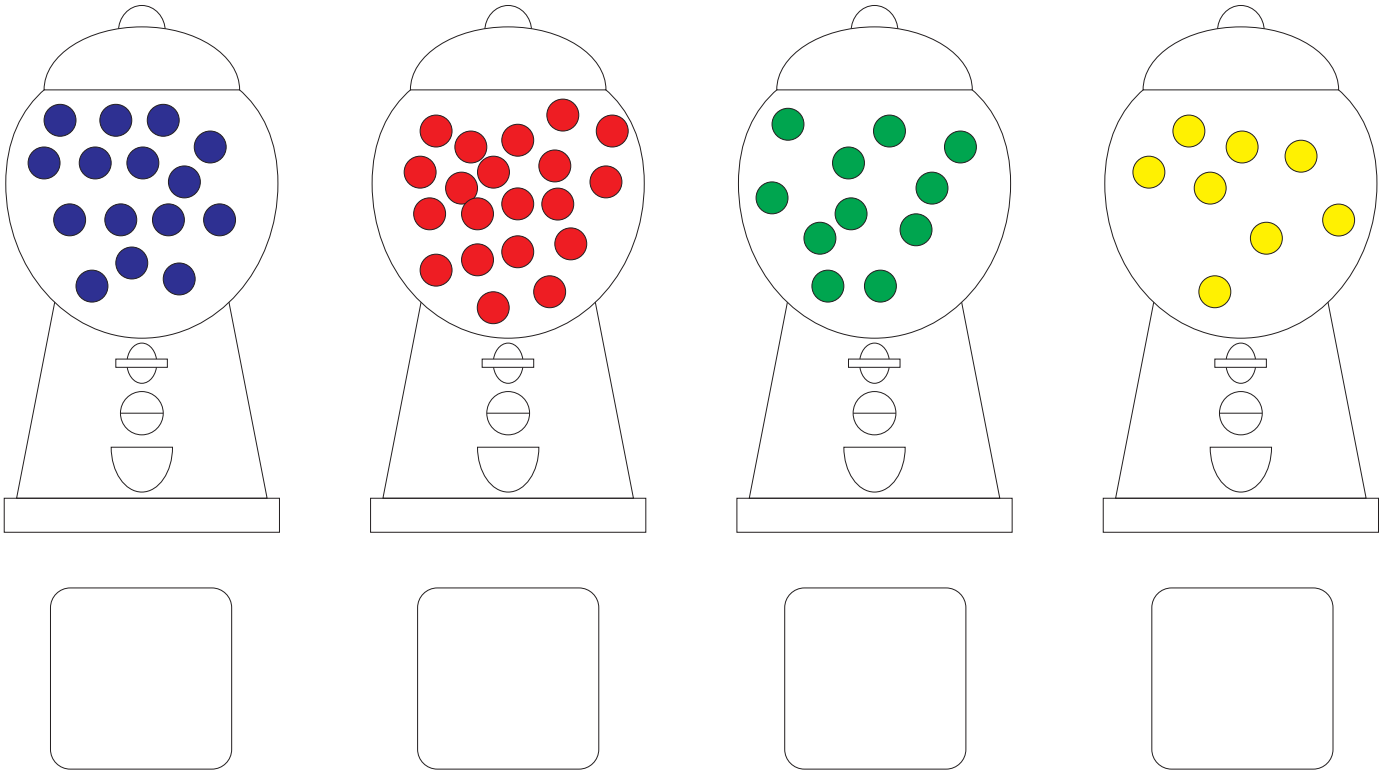

Cuenta y anota el número indicado

7 Misión:

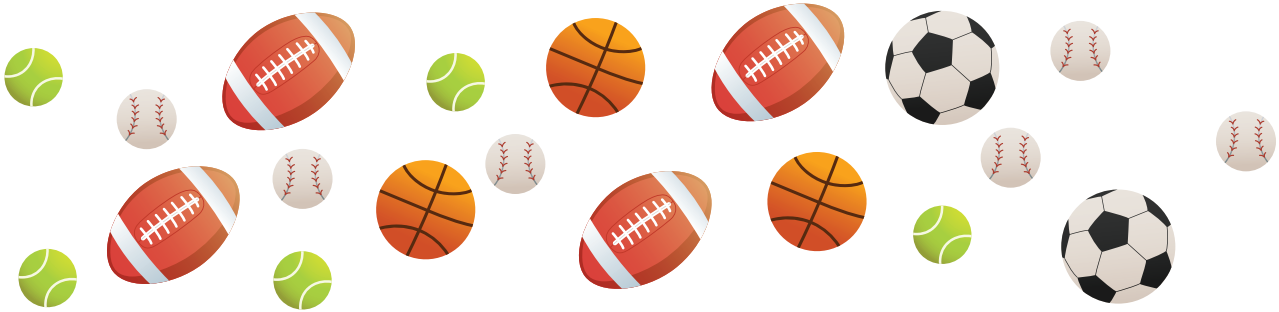

"¿Qué merienda comprar?"

Cuenta y colorea los cuadros según la cantidad de pelotas

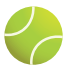	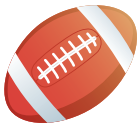	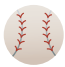	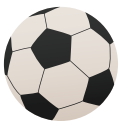	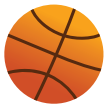

7 Misión: "¿Qué merienda comprar?"

Interpreta el siguiente gráfico de barras

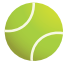 _____ 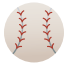 _____ 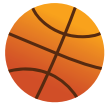 _____

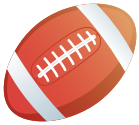 _____ 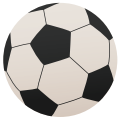 _____

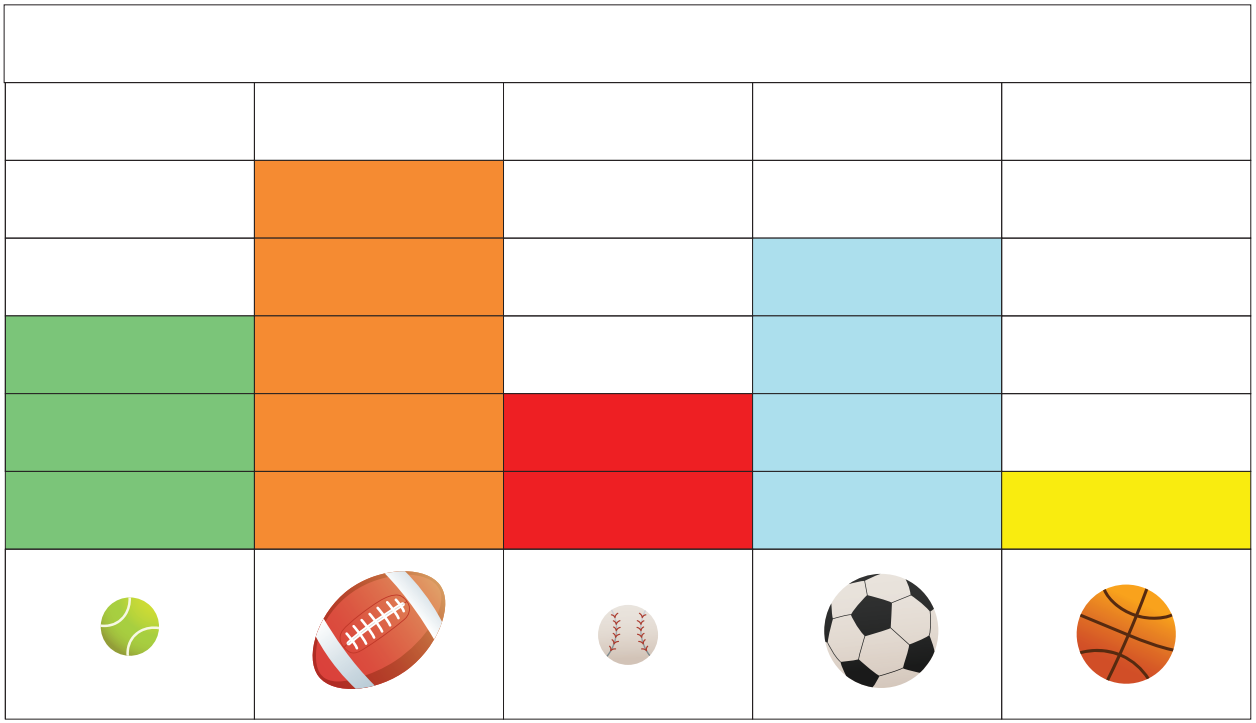

8 Misión:

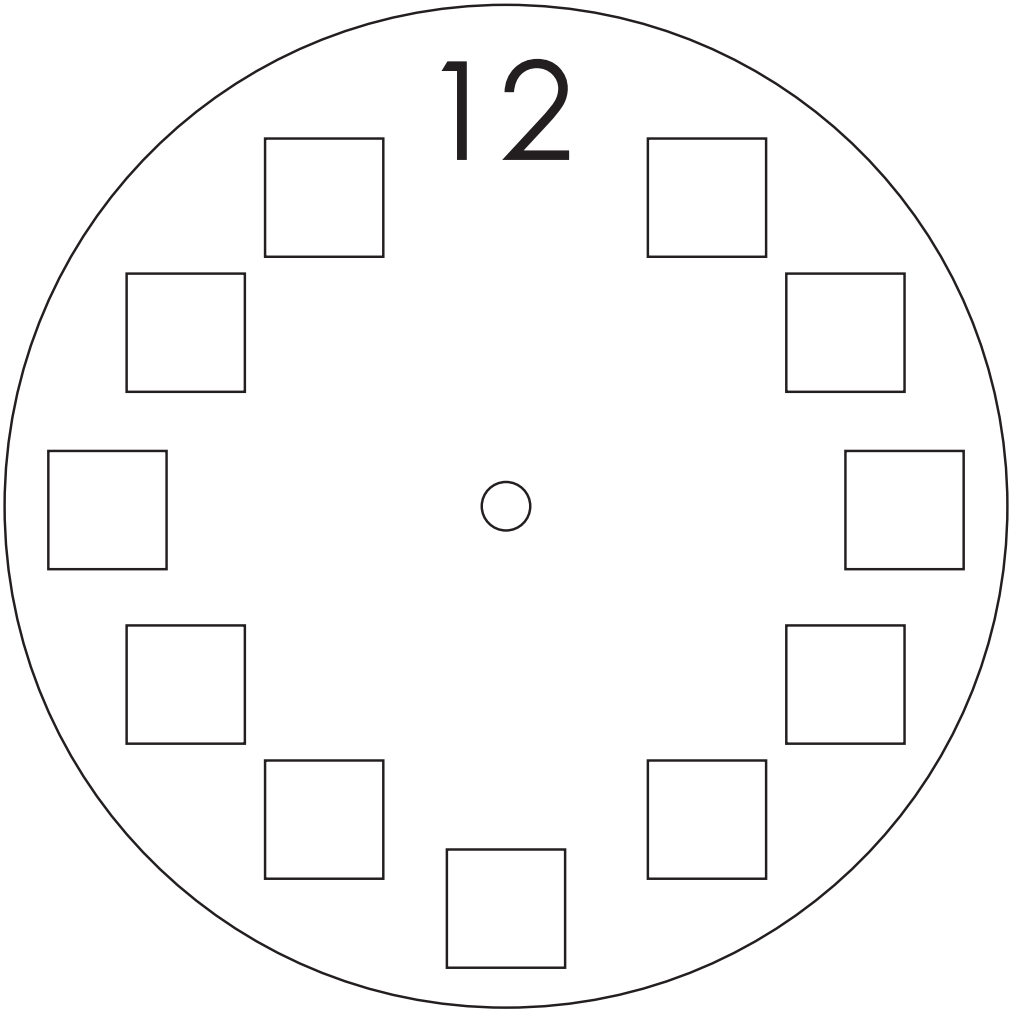

"¿Qué hora es?"

Completa el reloj con los números correspondientes

Escribe debajo del reloj la hora correcta

3:00 8:00 4:00 10:00

6:00 11:00 2:00 7:00

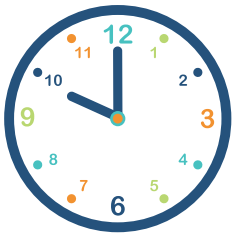

_____

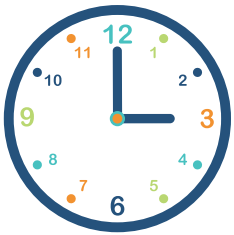

_____

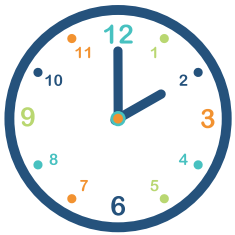

_____

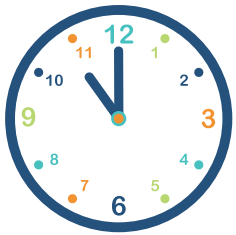

_____

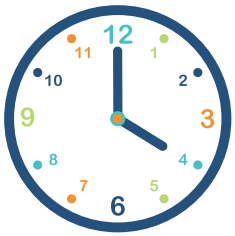

_____

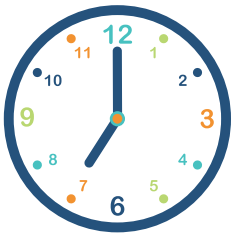

_____

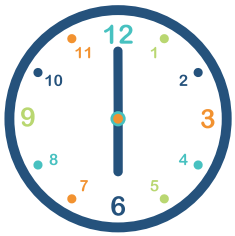

_____

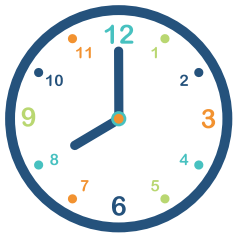

_____

9 Misión:

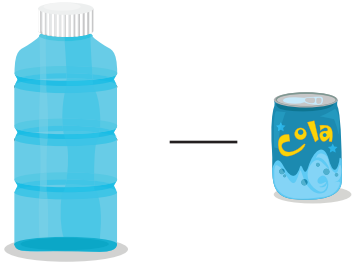

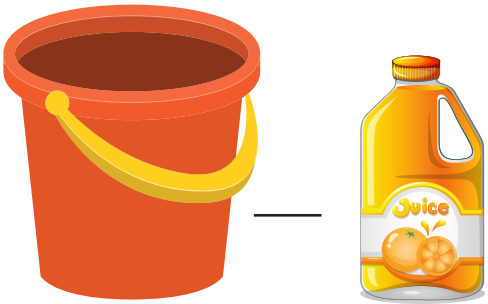

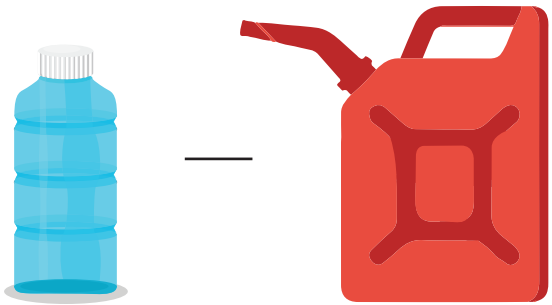

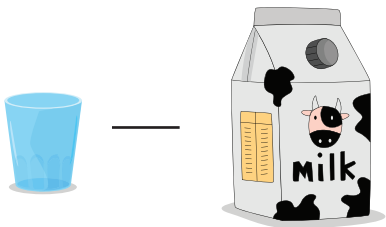

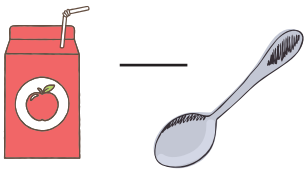

"¿Qué se llena más rápido?"

Encierra en un círculo el contendor que se llena más rapido

9 Misión: "¿Qse llena más rápido?"

Recorta y pega diferentes tipos de contenedores

10 Misión:

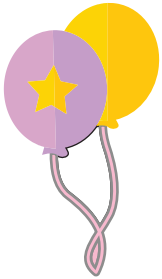

"¿Cuánto dinero tenemos?"

¿Cuánto dinero necesitas para organizar una fiesta de cumpleaños?

Globos

RD$ 2.00

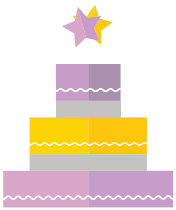

Bizcocho

RD$ 15.00

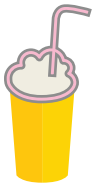

Refresco

RD$ 5.00

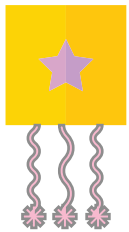

Piñata

RD$ 10.00

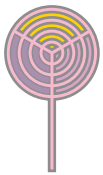

Dulces

RD$ 0.25

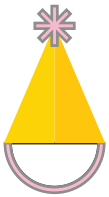

Gorritos

RD$ 0.50

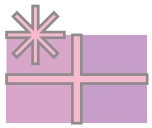

Regalos

RD$ 3.00

Suma todo y escribe el total de dinero que necesitas_ _____

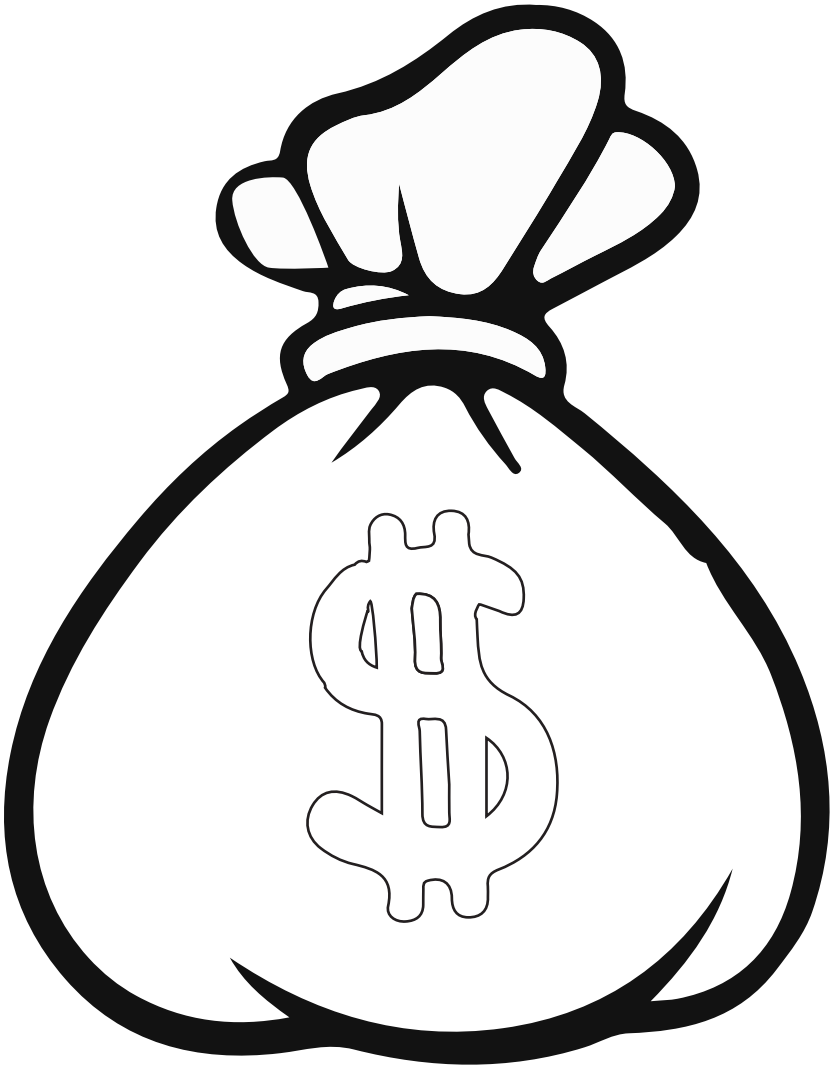

Diviertete coloreando

11 Misión:

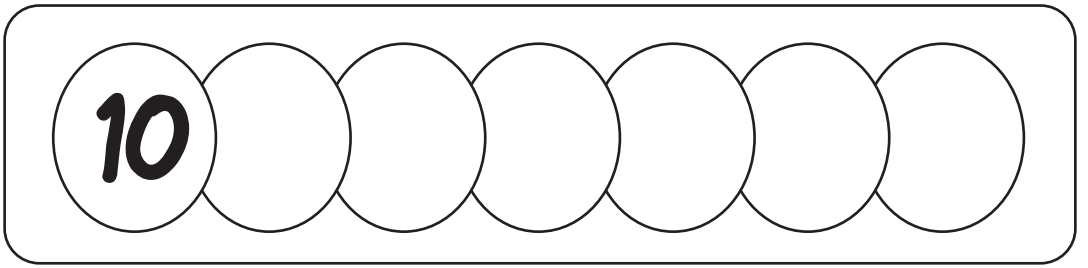

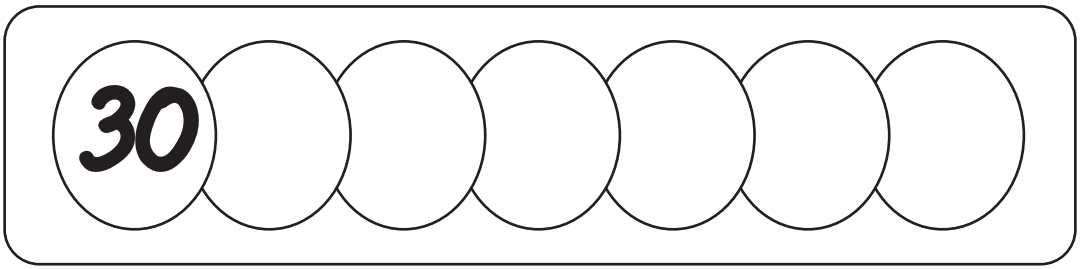

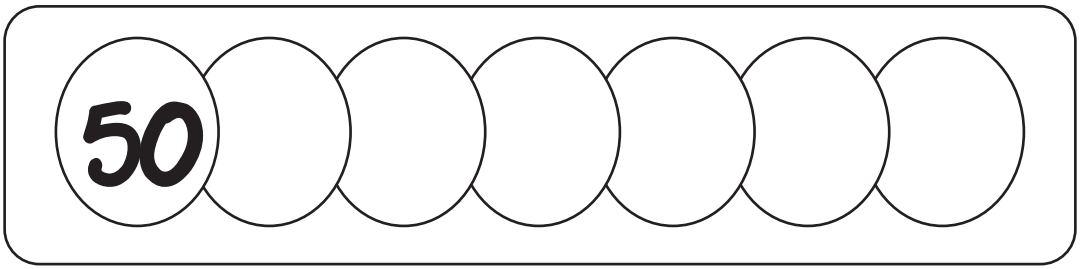

"¿Cuántos hay?"

Cuenta de diez en diez

11 Misión: "¿Cuántos hay?"

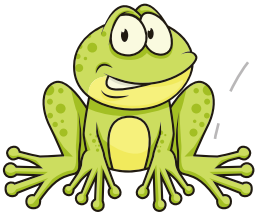

Ayuda a la rana a llegar con su familia saltando de diez en diez

10

80

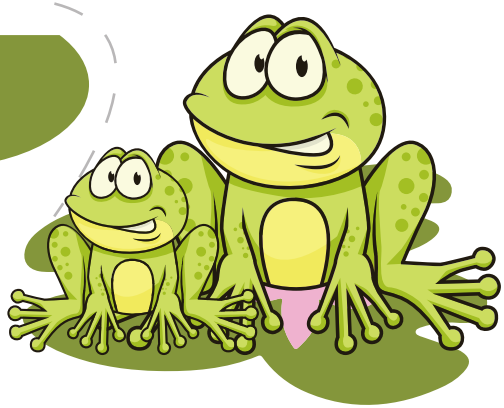

12 Misión:

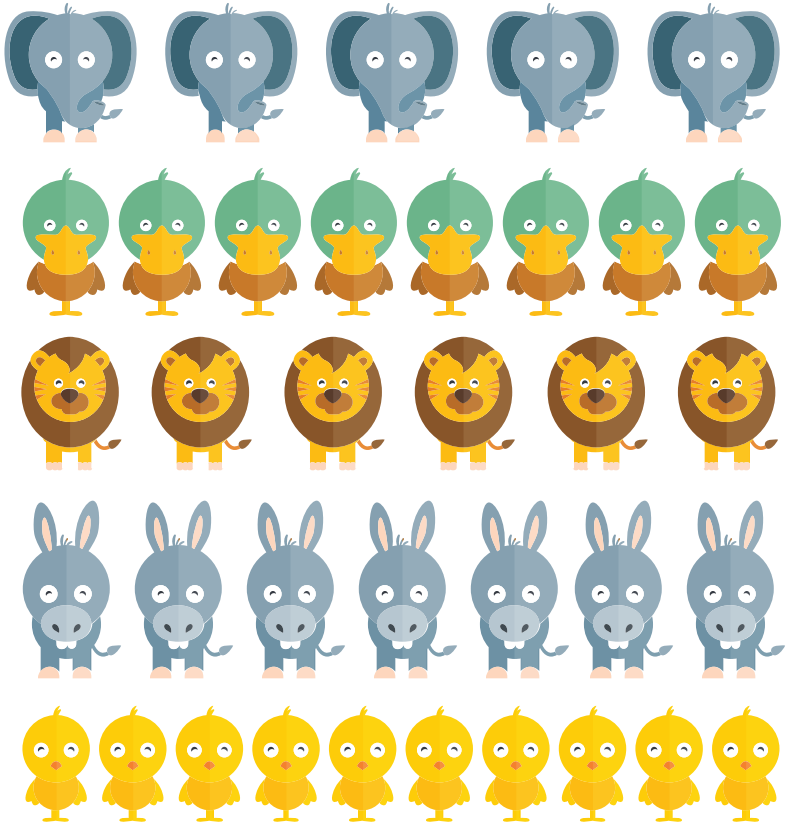

"Investigadores por un día"

Cuenta utilizando marcas de conteo

1	4	7	10
2	5	8	11
3	6	9	12

12 Misión: "Investigadores por un día"

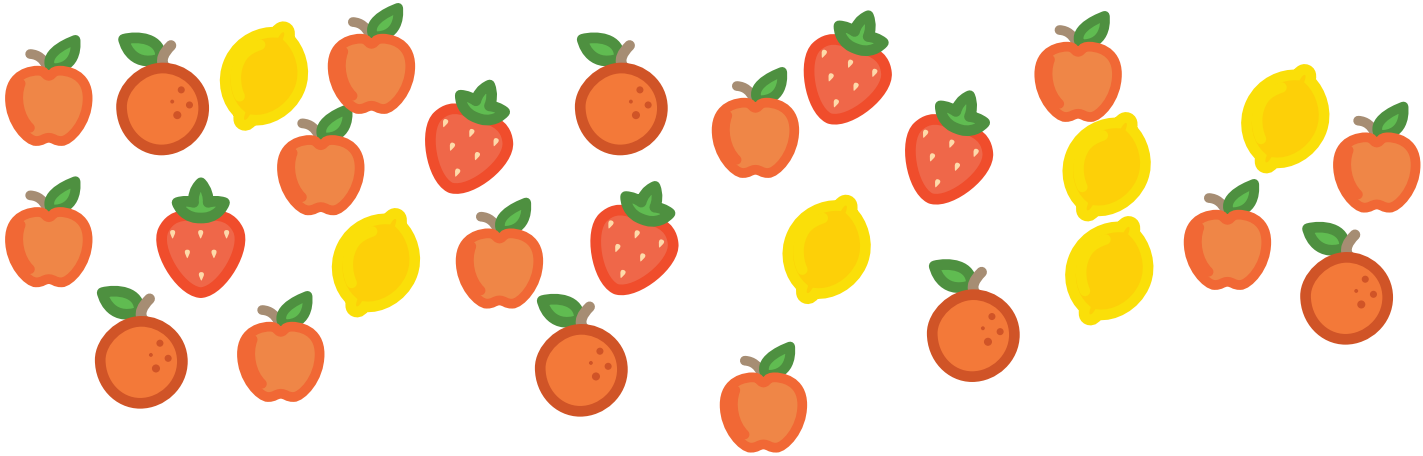

Cuenta utilizando marcas de conteo y registralas en la tabla

¿Cuantas manzanas hay?		
¿Cuantas fresas hay?		
¿Cuantas naranjas hay?		
¿Cuantas limones hay?		

13 Misión:

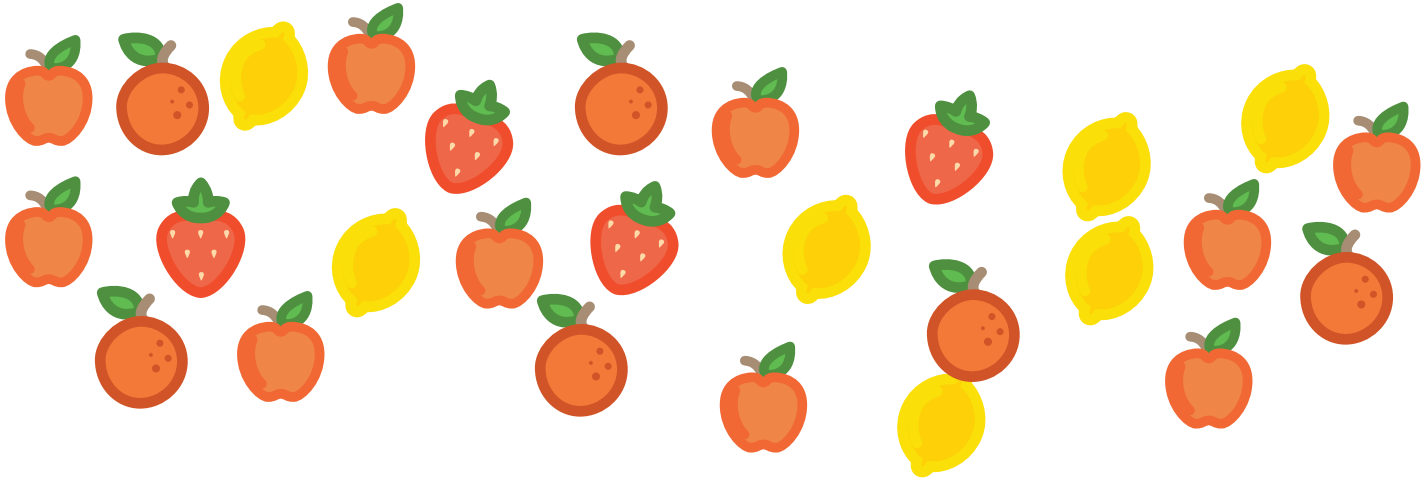

"¿Qué prefieres?"

Cuenta y colorea la cantidad indicada en el cuadro

10				
9				
8				
7				
6				
5				
4				
3				
2				
1				
	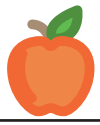	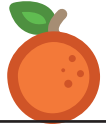	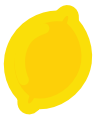	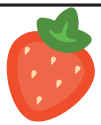

Lee y completa

Lunes							
Martes							
Miércoles							
Jueves							
Viernes							
Sábado							

1. ¿Cuántos bizcochos se vendieron el martes?
2. ¿Cuál día se vendieron más bizcochos?
3. ¿Cuántos bizcochos se vendieron ese día?
4. ¿Se vendieron más bizcochos el lunes que el miércoles?
5. ¿Cuántos bizcochos se vendieron en toda la semana?

14 Misión:

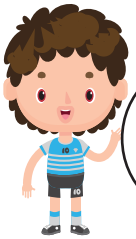

"¿Qué represento?"

Escribe la unidad y decena de las siguientes cantidades

26

Decena	Unidad

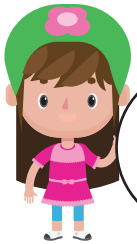

47

Decena	Unidad

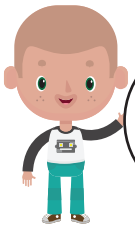

52

Decena	Unidad

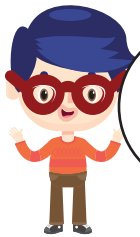

90

Decena	Unidad

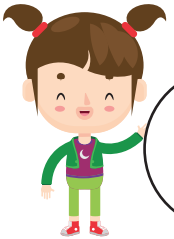

65

Decena	Unidad

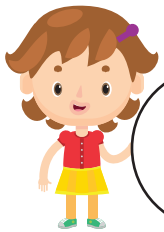

19

Decena	Unidad

Números	Decenas	Unidades
56	5	6
93		
47		
28		
61		
39		
18		
72		
65		
38		

Números	Decenas	Unidades
25	2	5
37		
68		
73		
12		
67		
29		
46		
71		
45		

15 Misión:

"Sumando me divierto"

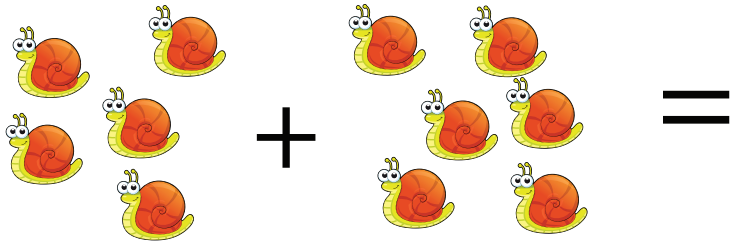

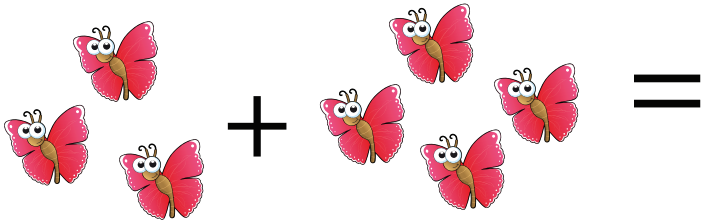

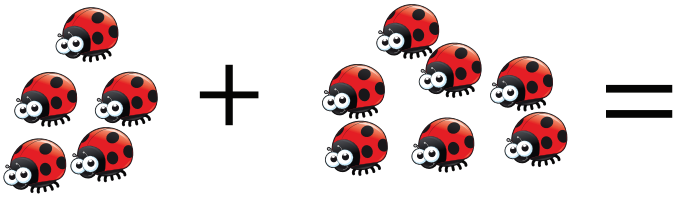

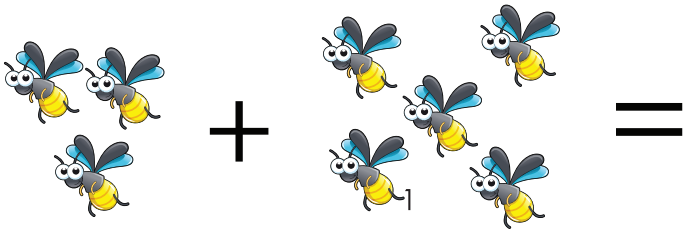

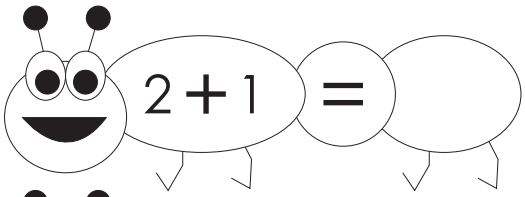
2 + 1 =

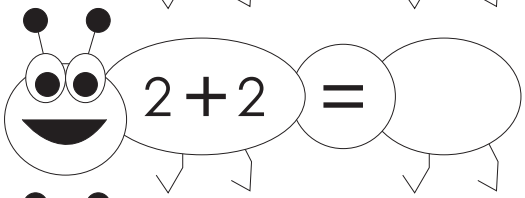
2 + 2 =

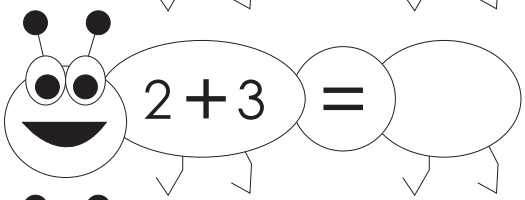
2 + 3 =

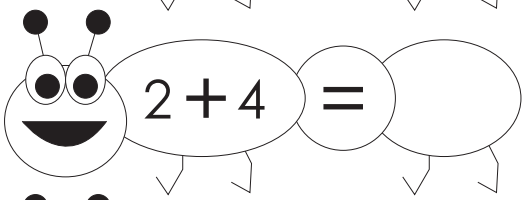
2 + 4 =

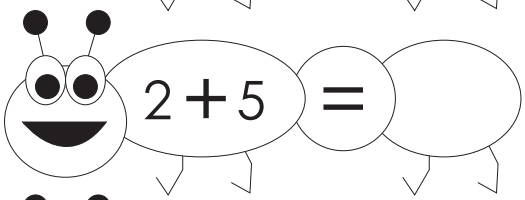
2 + 5 =

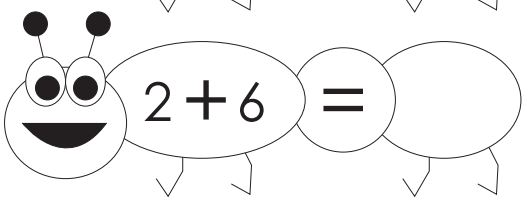
2 + 6 =

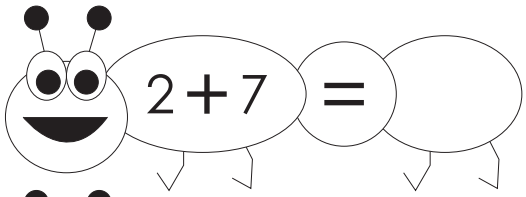
2 + 7 =

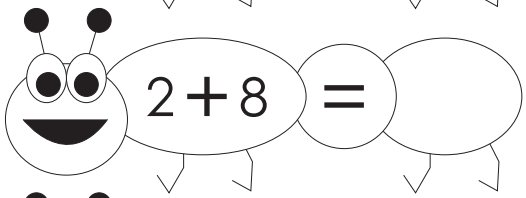
2 + 8 =

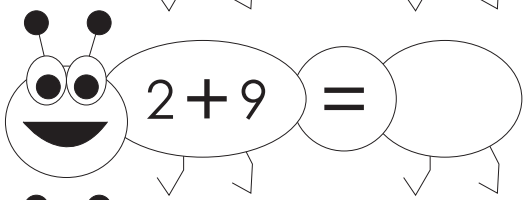
2 + 9 =

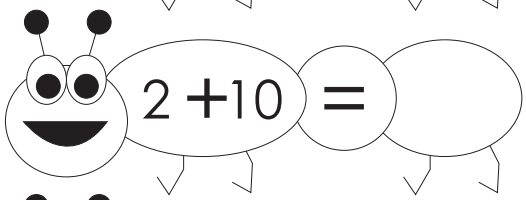
2 +10 =

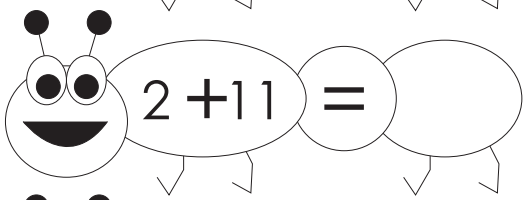
2 +11 =

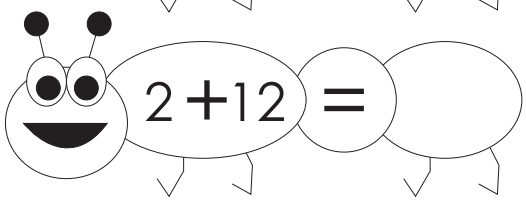
2 +12 =

16 Misión:

"¿Cuántos quedan?"

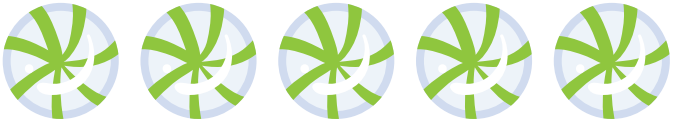

Resta

5-1=_____

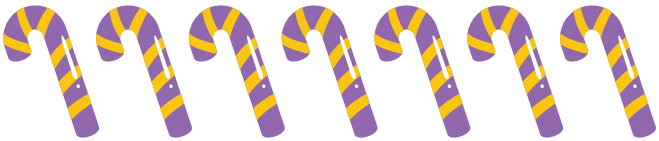

7-6=_____

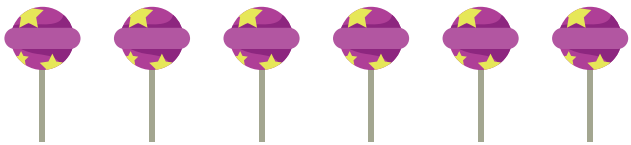

6-3=_____

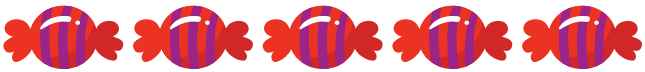

5-1=_____

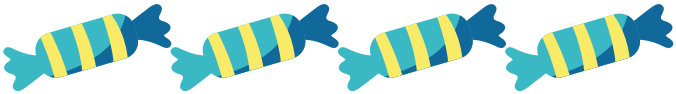

4-1=_____

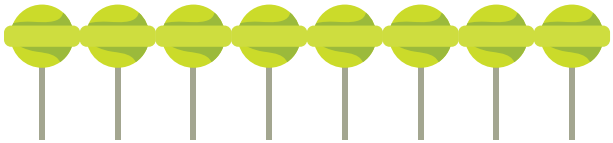

8-2=_____

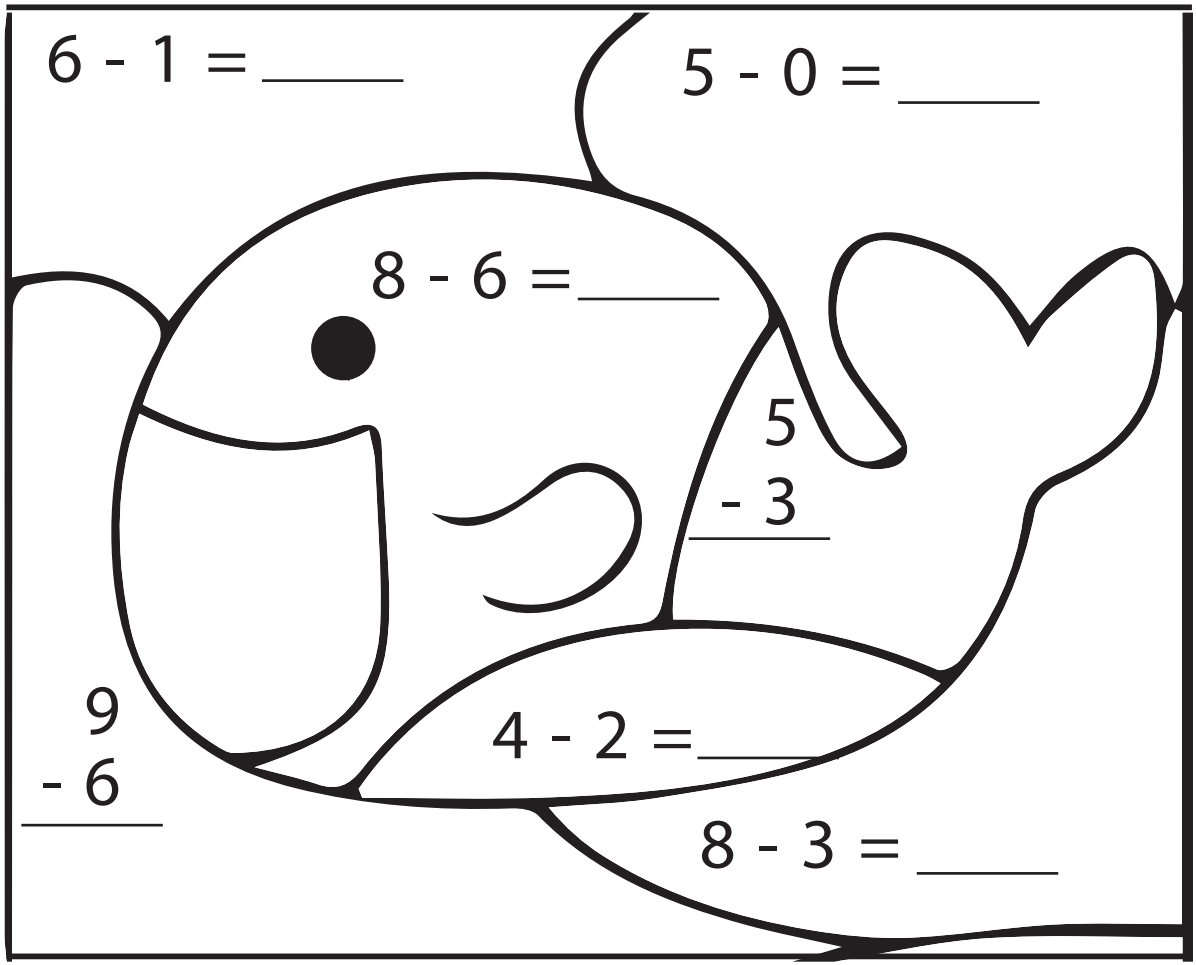

Resta y encuentra de que color debes pintar

5= Azul 3= Verde 2=Amarillo

17 Misión:

"¿Dónde está?"

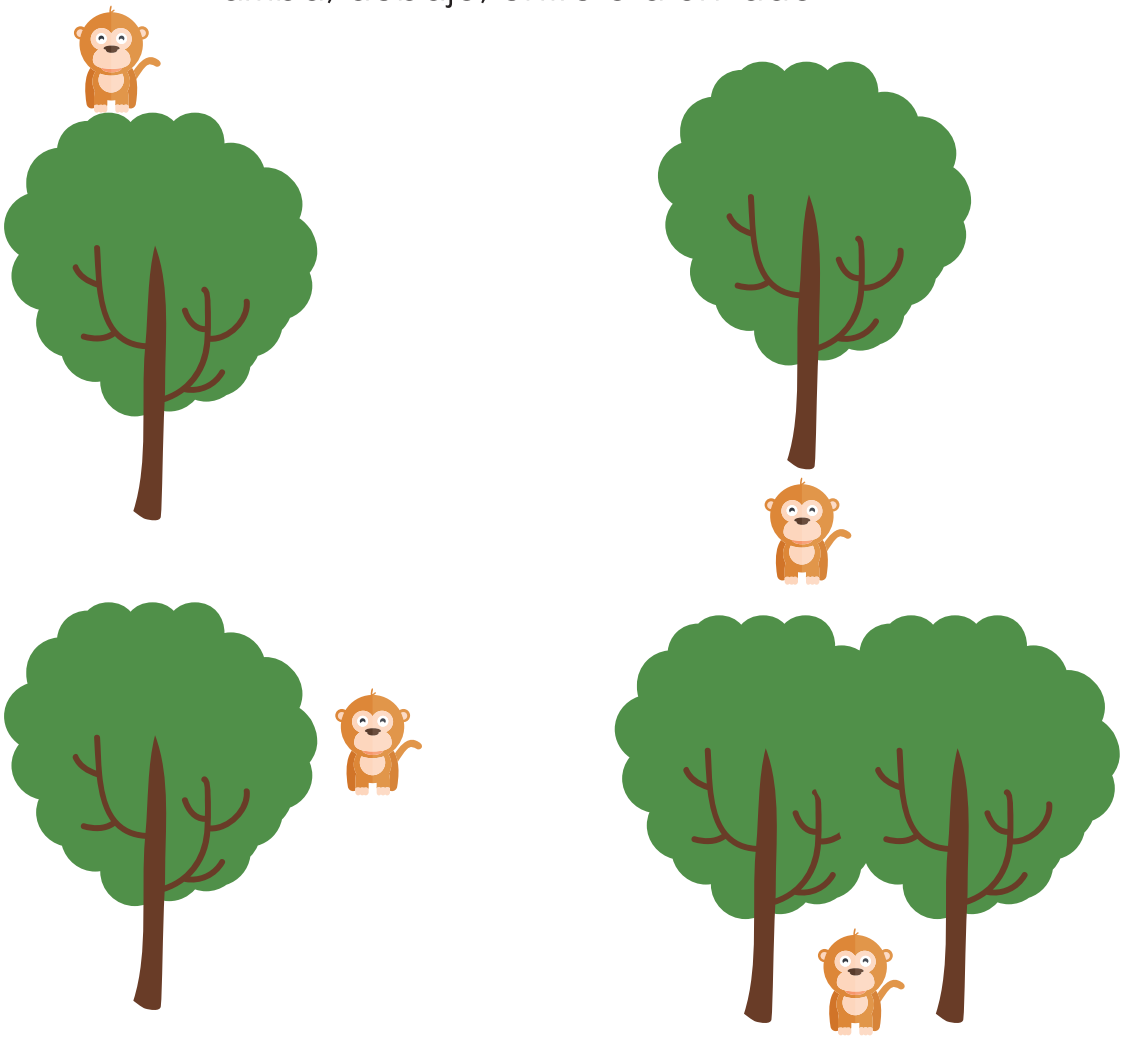

Indica la posición adecuada:
arriba, debajo, entre o a un lado

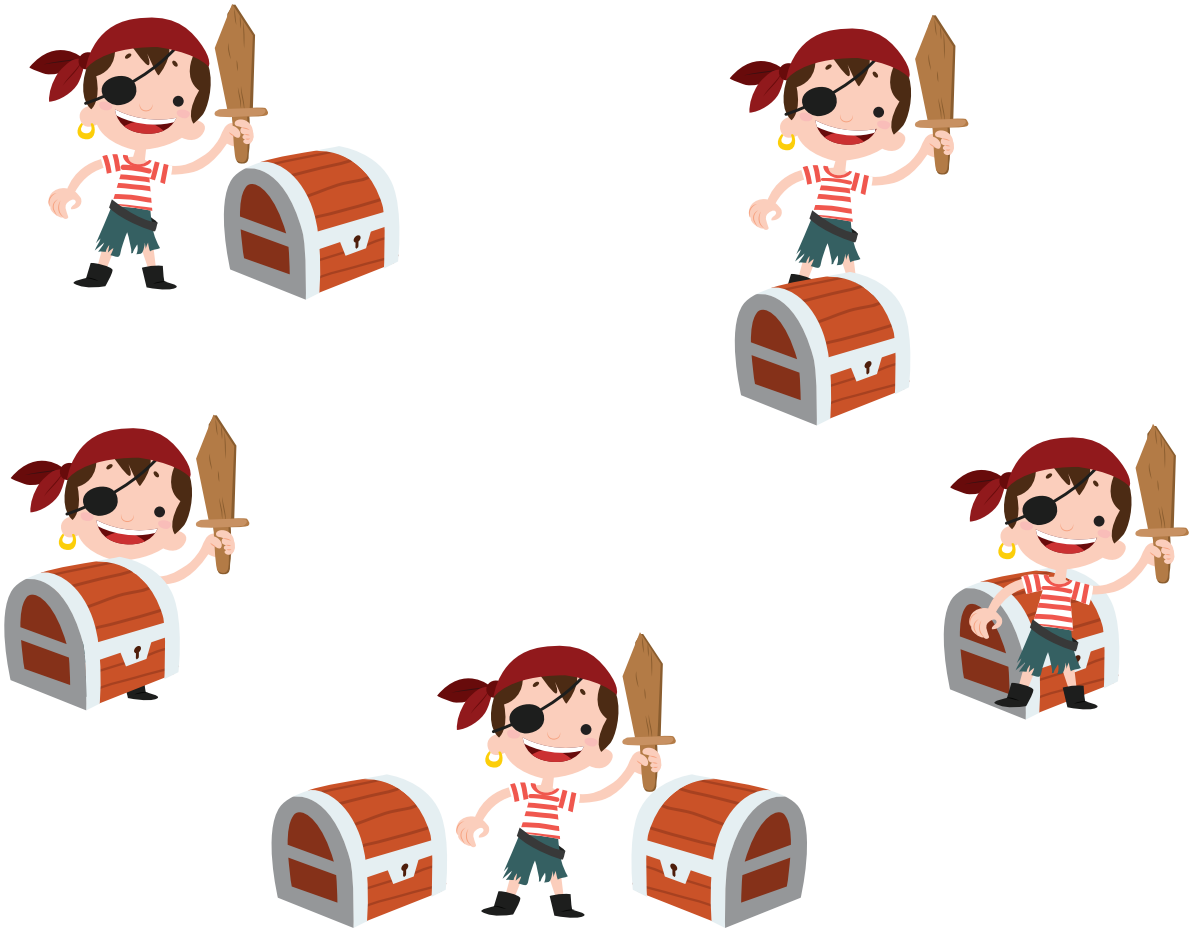

Indica la posición adecuada:
arriba, debajo, entre o a un lado

18 Misión:

"¿Quién Ganará?"

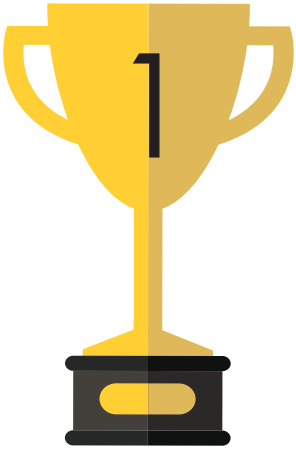

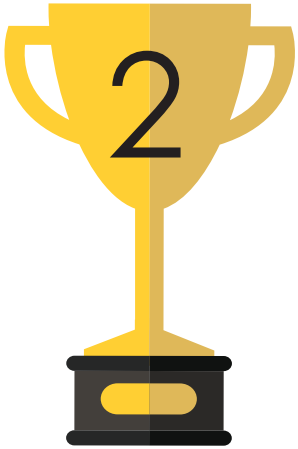

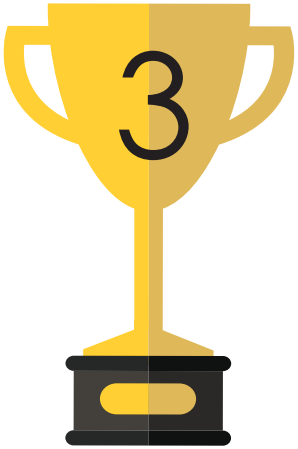

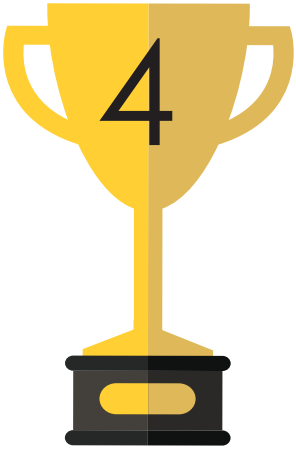

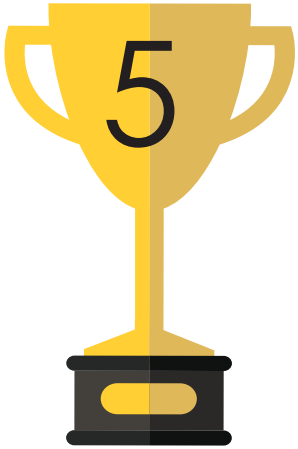

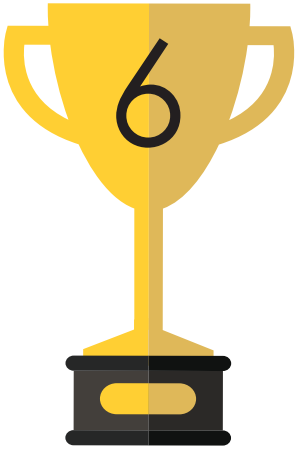

Escribe utilizando números ordinales

18 Misión: "¿Quién Ganará?"

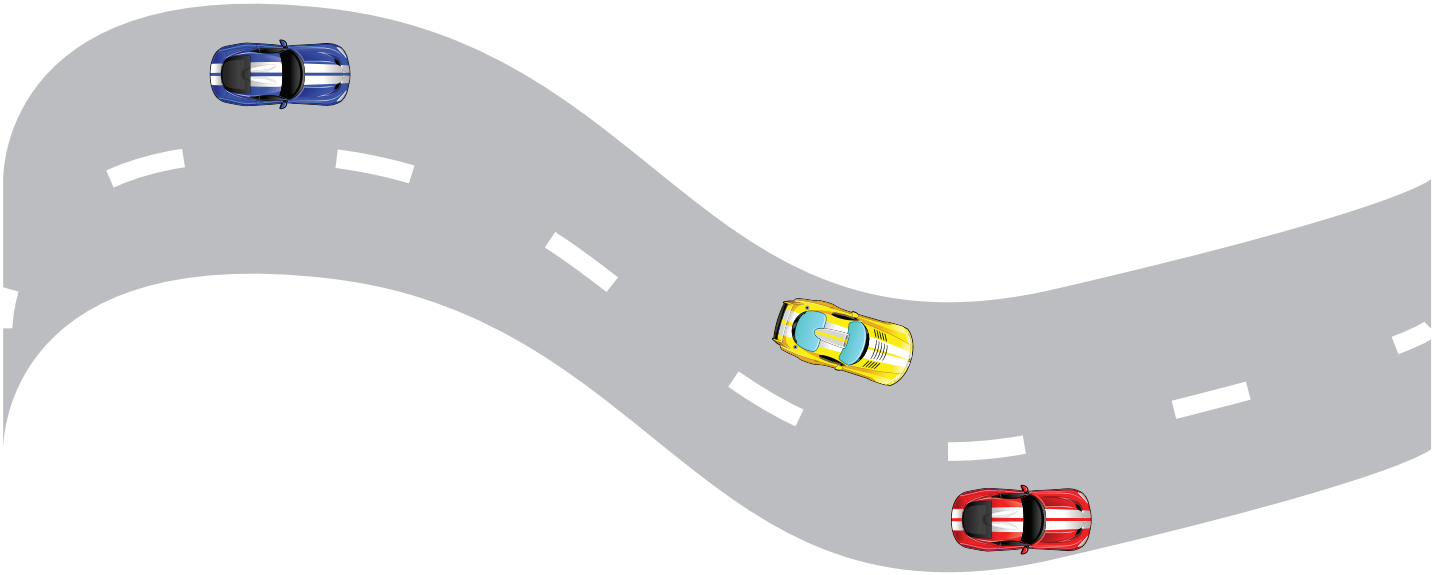

Observa y completa

1.- ¿Qué carro está en primer lugar?

2.- ¿En qué lugar está el carro azul?

3.- ¿En qué lugar está el carro amarillo?

19 Misión:

"Números, Números y Más Números"

Encuentra los números en la sopa de letras

S	E	I	S	O	P	T	R	E	S	R	E	H	U
C	A	T	O	R	C	E	W	V	T	K	P	F	B
S	G	Y	D	O	C	E	C	E	O	K	O	F	U
D	I	E	S	O	C	H	O	D	L	Y	W	P	C
O	B	C	H	Z	G	B	H	N	U	E	V	E	H
Y	K	M	R	X	T	O	N	C	E	V	A	B	H
C	I	N	C	O	I	E	I	C	S	D	O	S	V
V	R	C	I	H	V	M	X	N	W	R	D	Q	A
Y	U	E	B	M	F	E	G	N	R	V	J	T	Q
D	I	E	S	C	I	S	E	I	S	O	X	X	Y
M	L	H	D	I	E	Z	J	A	U	B	Y	T	A
V	A	I	N	T	E	U	N	O	X	A	H	P	D
Q	C	U	A	T	R	O	C	H	O	A	U	U	L
O	U	S	I	E	T	E	J	E	Y	Z	G	K	W

UNO	CINCO	NUEVE
DOS	SEIS	DIEZ
TRES	SIETE	ONCE
CUATRO	OCHO	DOCE

19 Misión: "¿Números, Números y Más Números?"

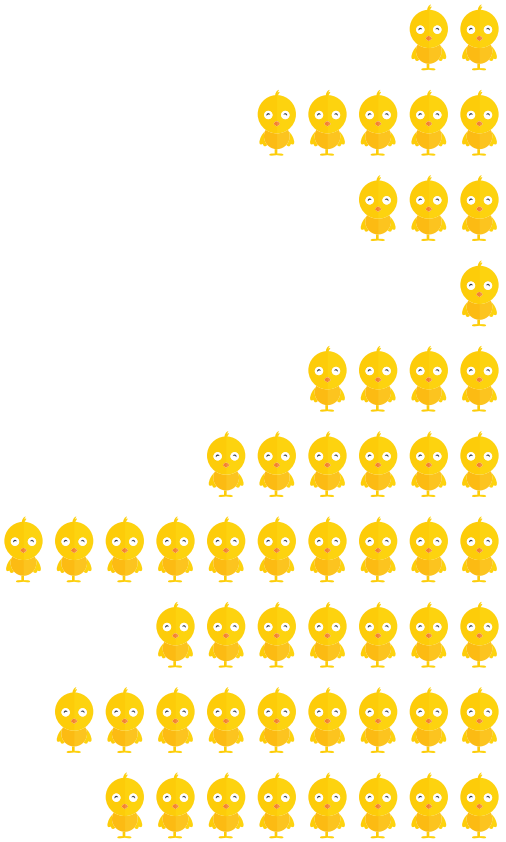

Con una línea une los numeros
con las cantidades correspondientes

1

2

3

4

5

6

7

8

9

1 0

2º Misión:

"¿Qué pesa más?"

Indica usando los signos de "<" y ">" cuál objeto pesa mas

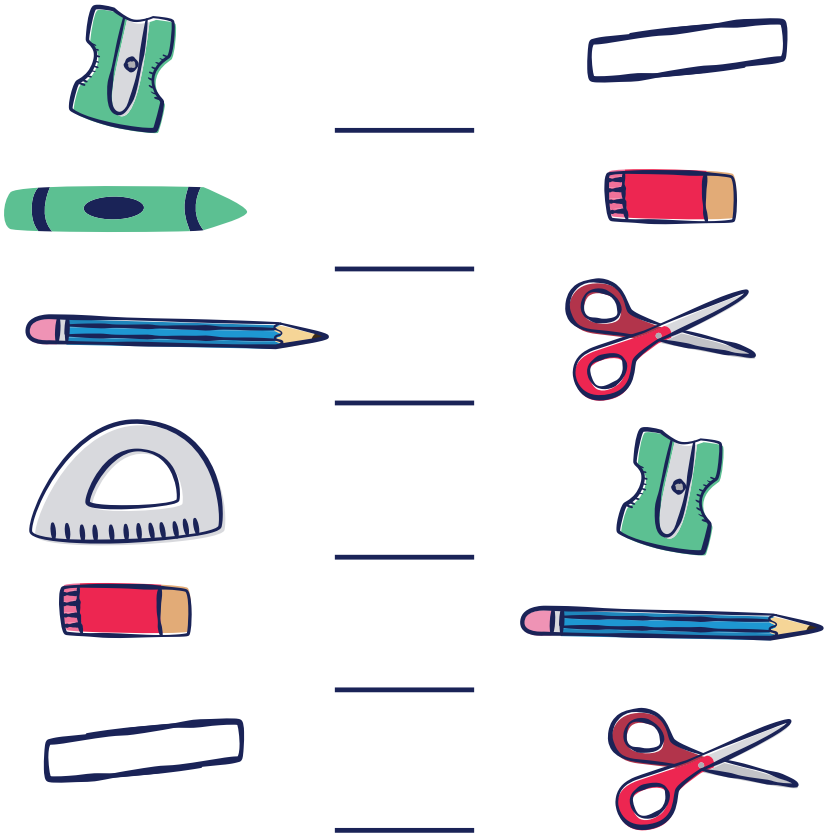

Encierra en un círculo el objeto que pesa más

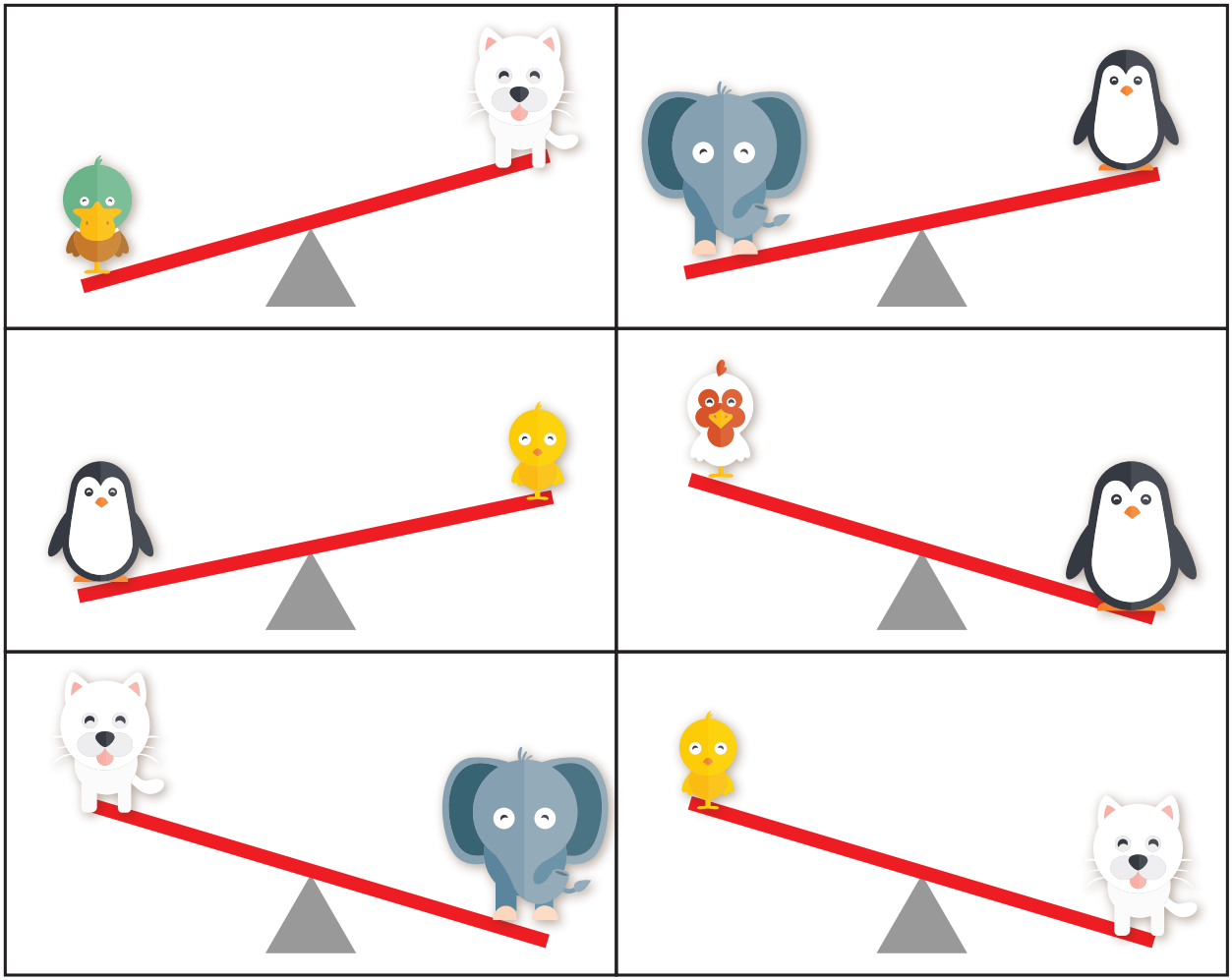

2 Misión:
"Reglas al Ataque"

Mide utilizando tu regla, la longitud de estos objetos

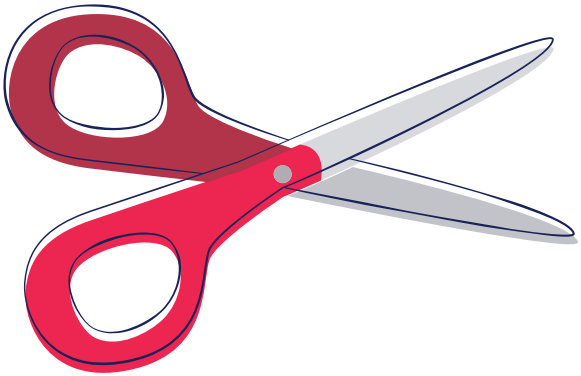

_____

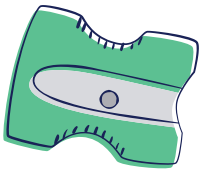

_____

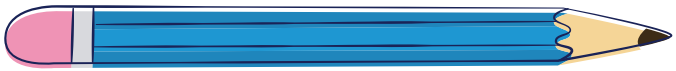

_____

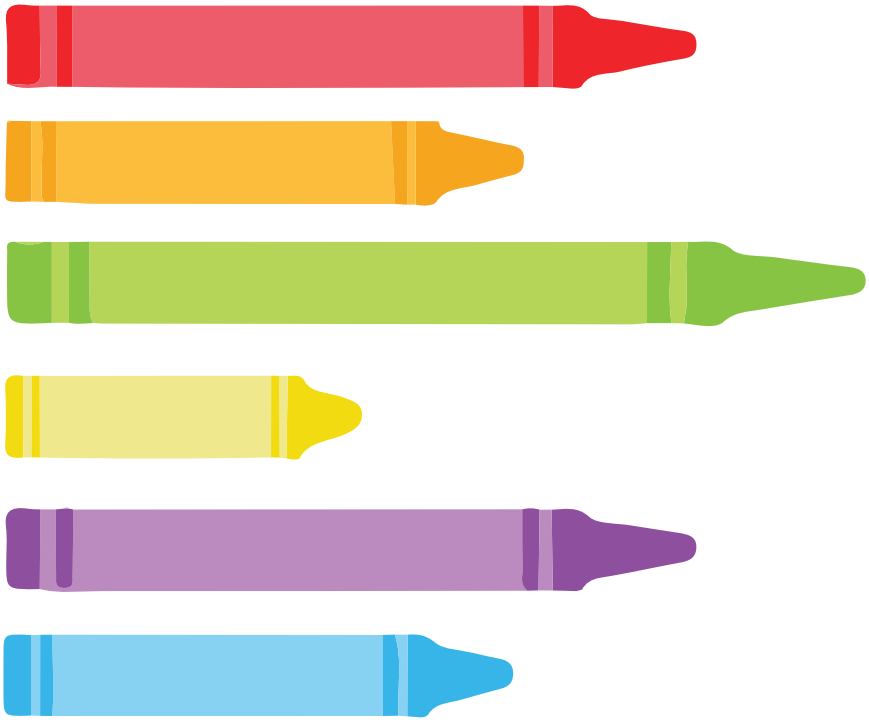

Mide utilizando tu regla, la longitud de estos objetos

_____

_____

_____

_____

_____

_____

2ª Misión:

"¿Mar o Tierra?"

Traza las siguientes líneas

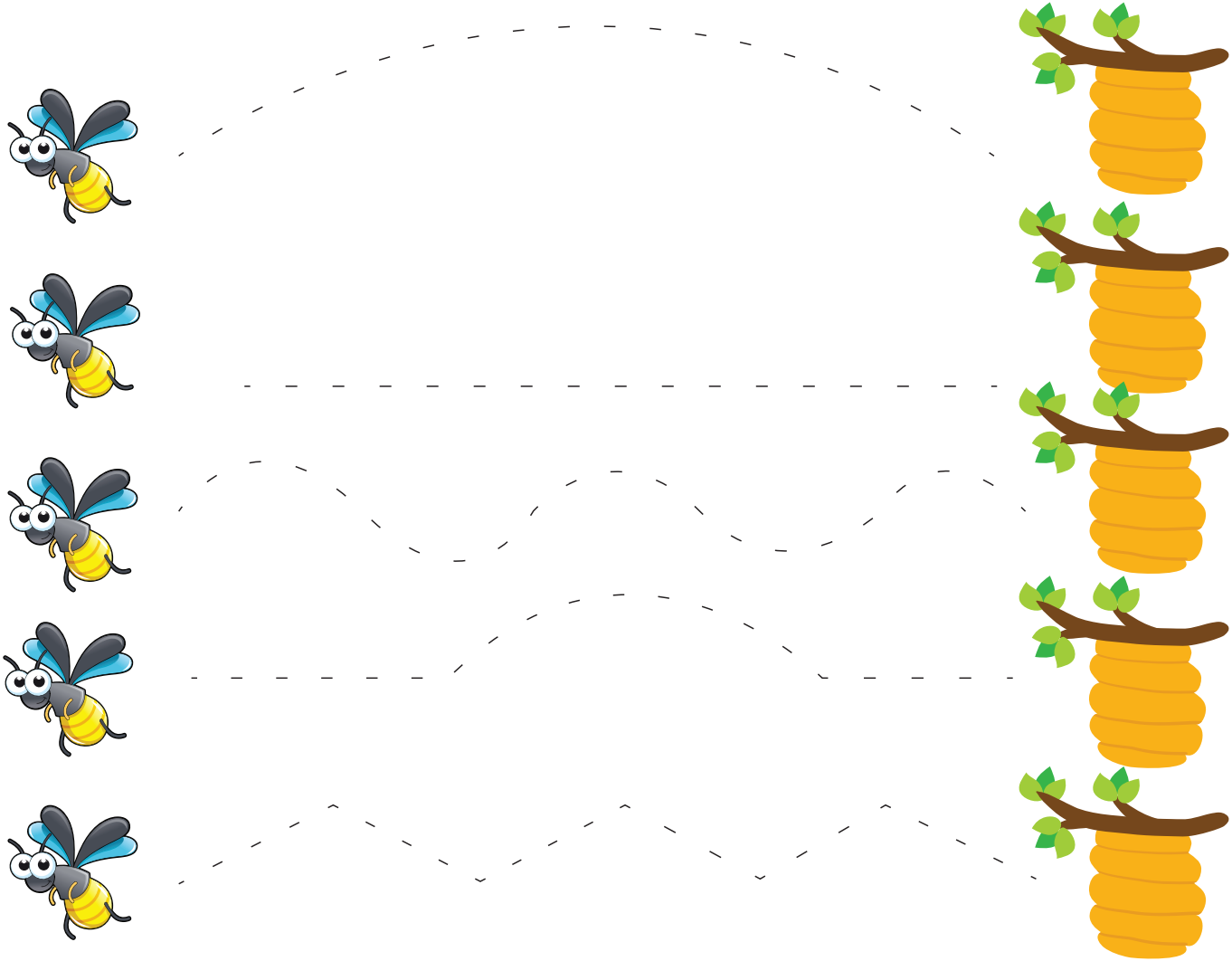

Lleva a papá sapo junto a su familia

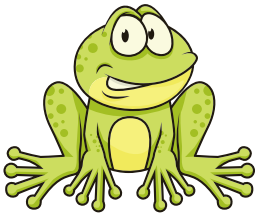

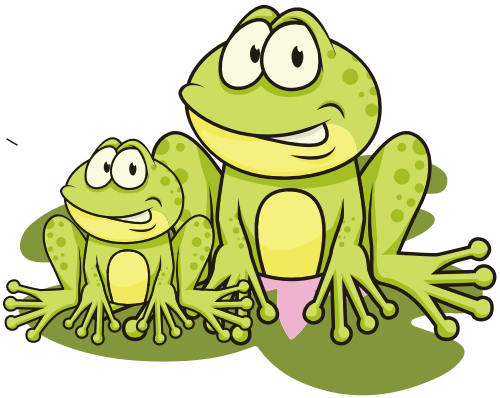

23 Misión:

"¿Adivina quién soy?"

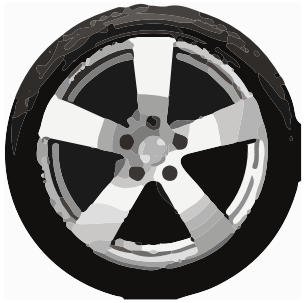

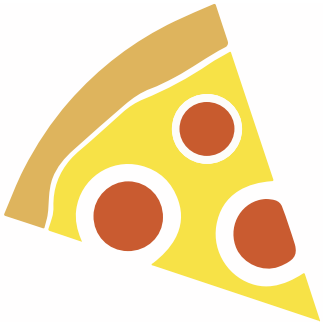

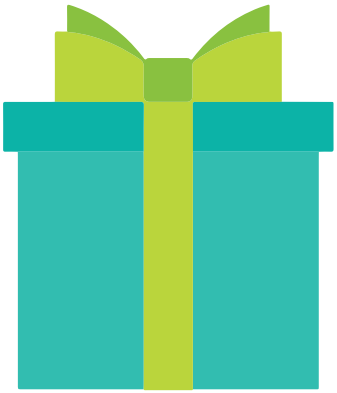

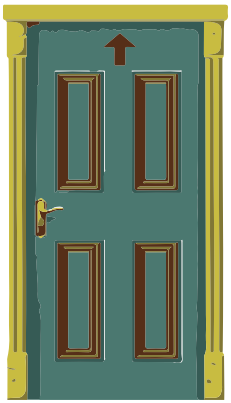

Escribe en la línea a que figura geométrica se parece

2ª Misión: ¿Adivina quién soy?”

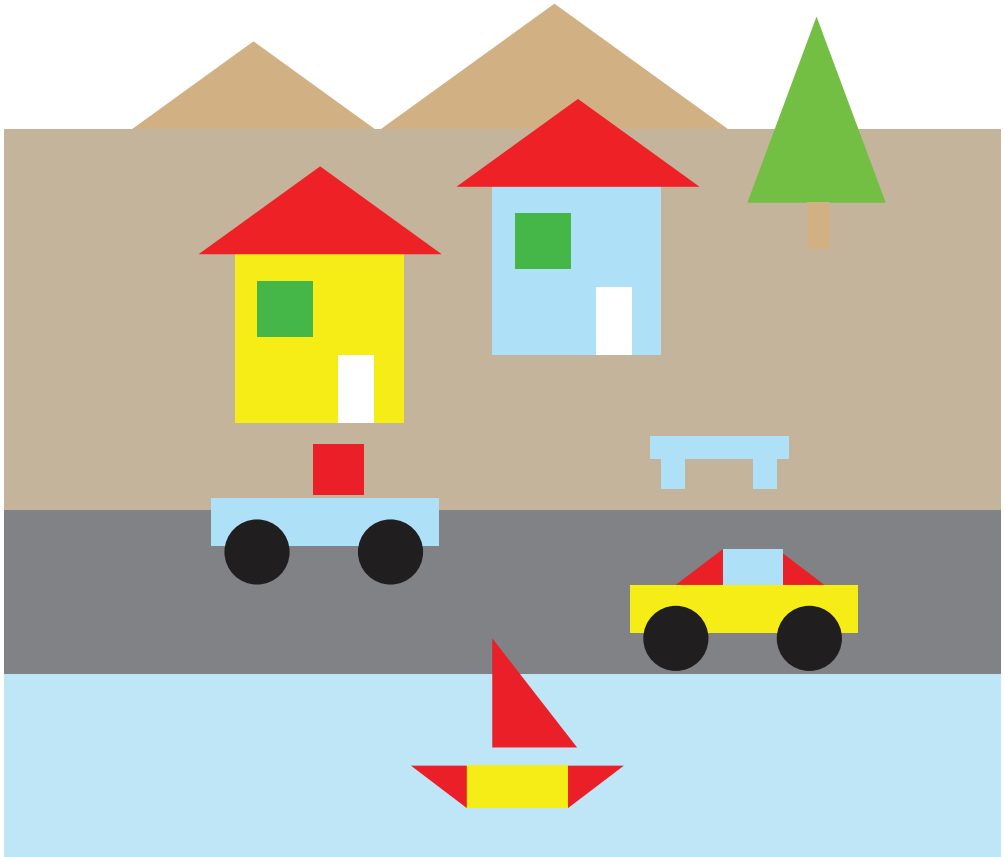

Identifica las figuras geométricas y escribe cuantas hay de cada una

Círculo_____ Cuadrado_____ Rectángulo_____ Triángulo_____

24 Misión:

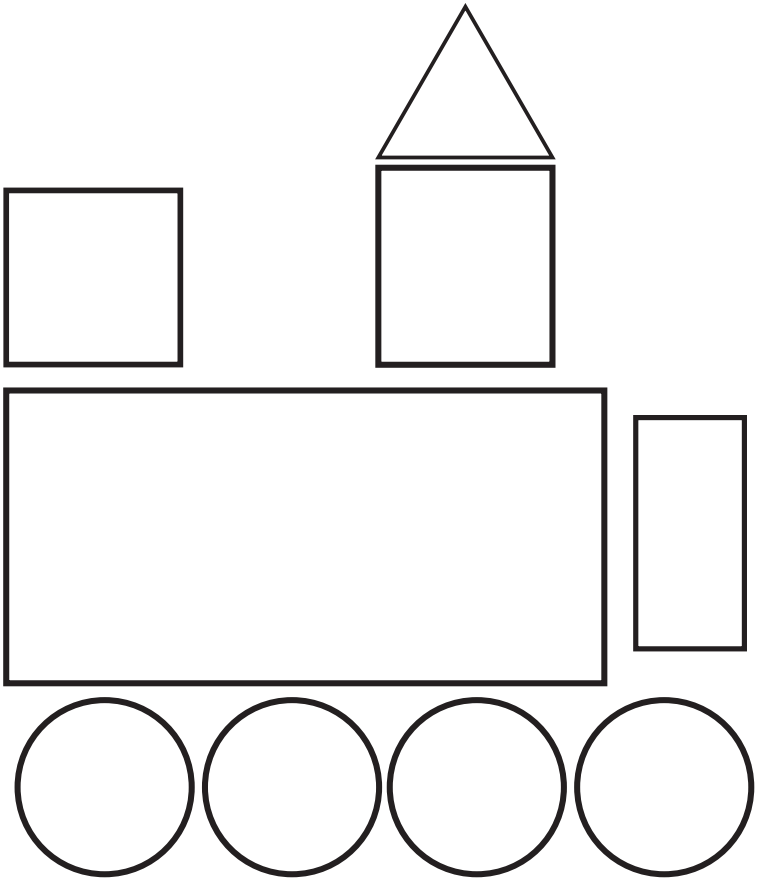

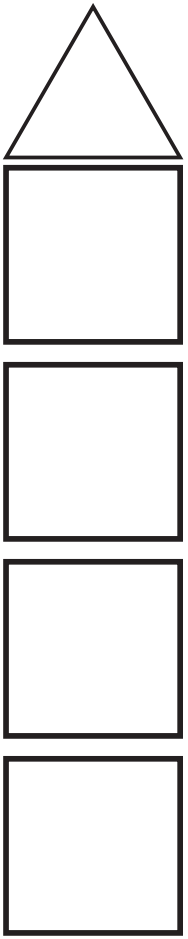

"Juguemos a ser detectives"

Identifica las figuras geométricas y colorea el triángulo de color rojo, el cuadrado de color verde, el rectángulo de color azul y el círculo de color amarillo

2 Misión: "Juguemos a ser detectives"

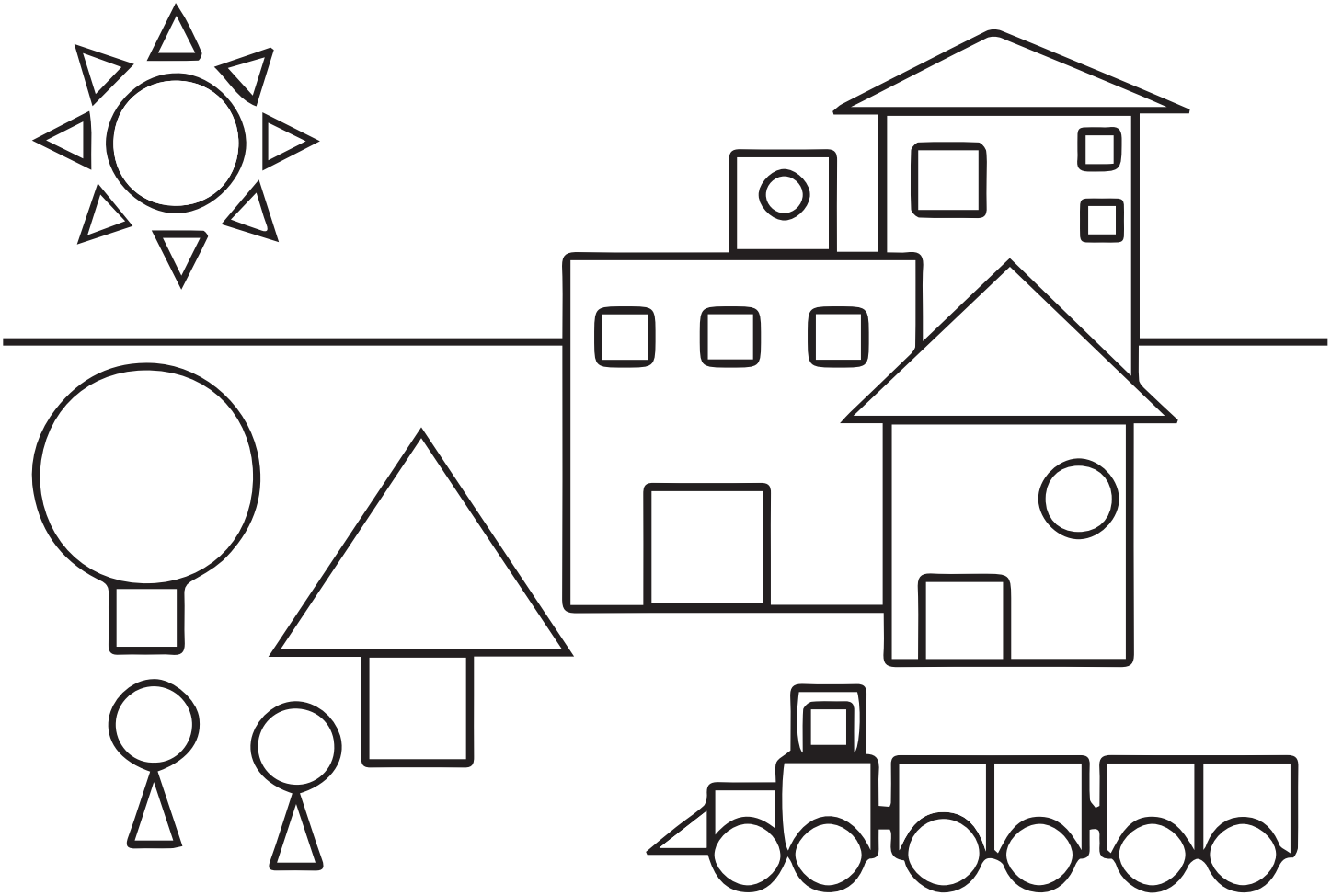

Colorea figuras divertidas

25 Misión:

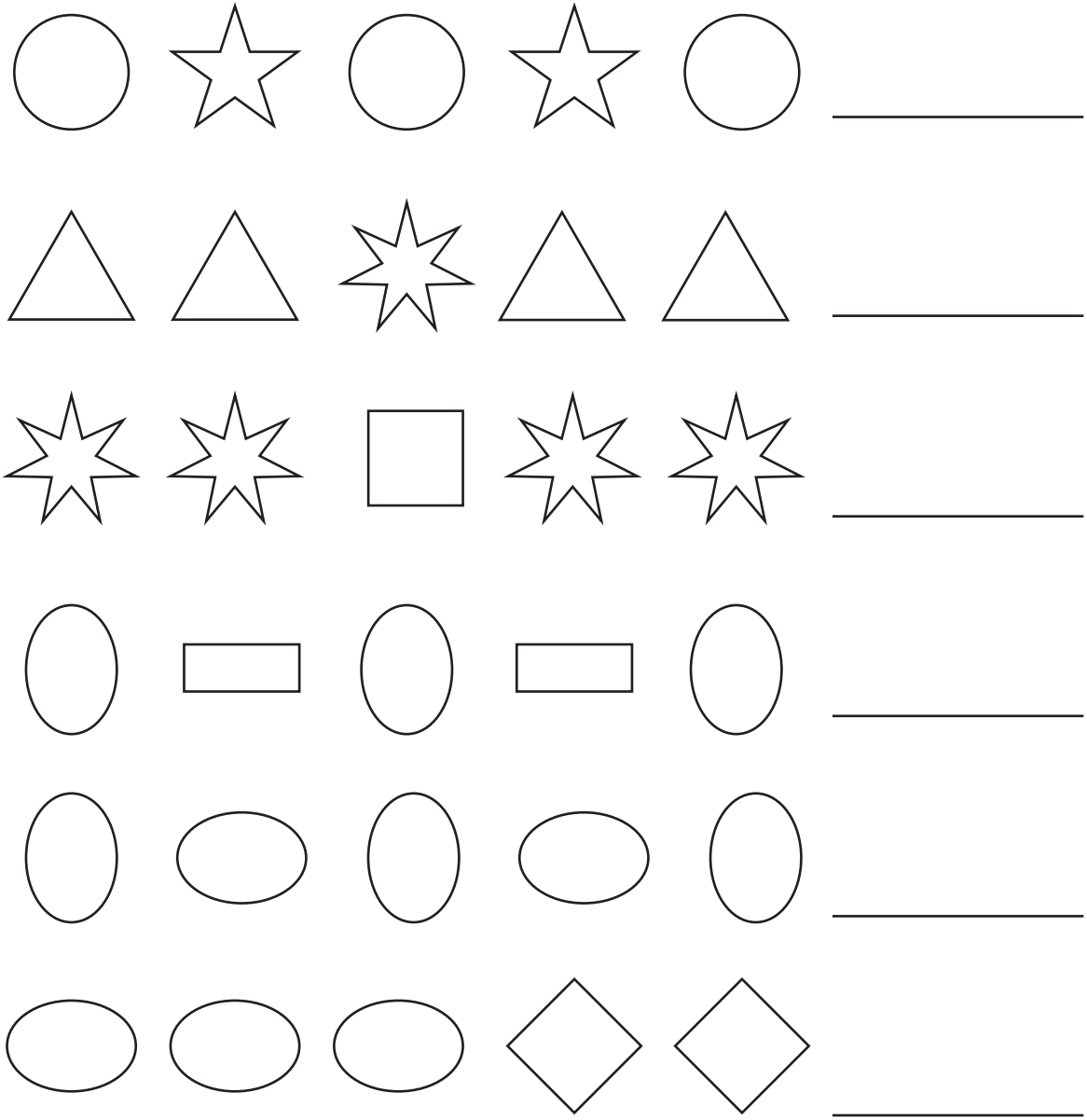

"1, 2, 3, ¿y ahora qué?"

Completa los patrones

24 Misión: "1, 2, 3, ¿y ahora qué?"

Completa los patrones

1 1 2 2 1 _____

6 5 4 3 2 _____

2 2 5 2 2 _____

1 2 3 4 5 _____

1 2 3 1 2 _____

1 2 3 2 1 _____

2ª Misión:

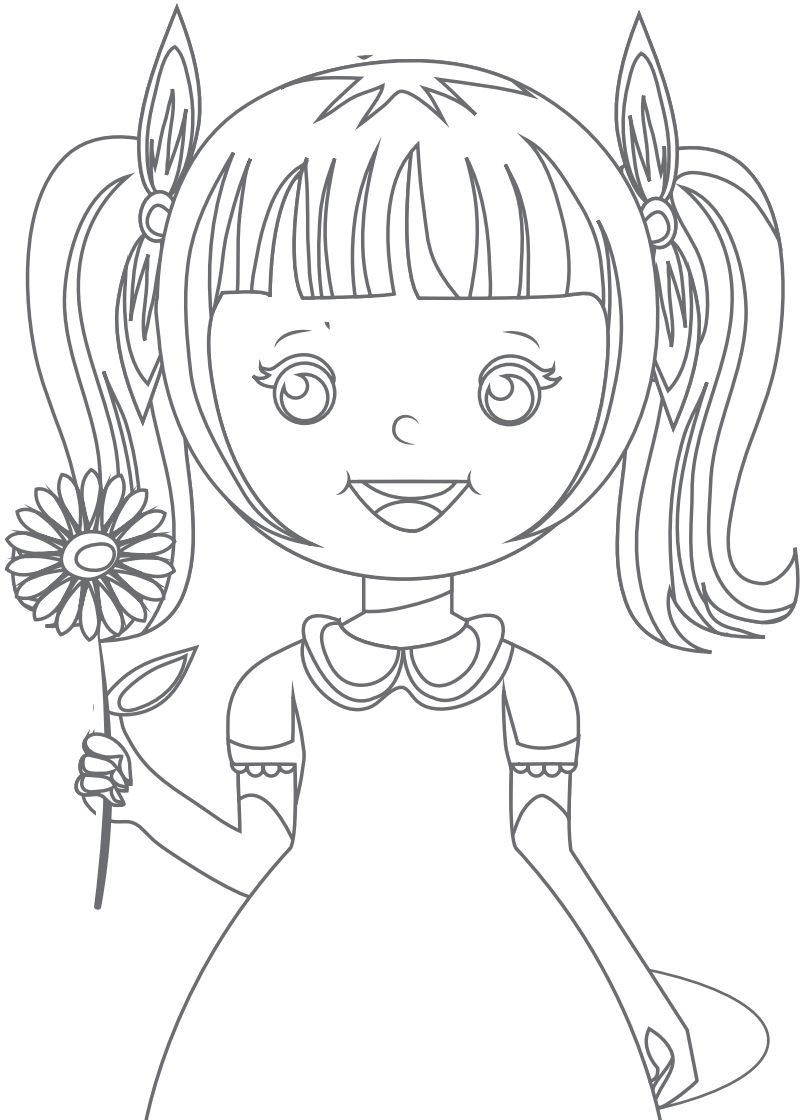

"Contemos un cuento"

Había una vez una niña llamada Laura que quería regalarle flores a su papá. Su deseo era poder regalarle 20 flores.
La mañana del cumpleaños de su papá, salió bien temprano para recoger las flores en el parque, pues quería que cuando su papá llegara del trabajo las encontrara en su habitación. En el parque sólo encontró siete Margaritas. Se puso triste pues no estaba logrando la cantidad de flores que quería. Se encontró con su amiga Julissa y le comentó lo que estaba pasando y Julissa inmediatamente la ayudó a buscar más flores. Encontró 8 rosas.
Esto la puso muy feliz, pues ya estaba más cerca de completar la cantidad de 20 flores.

Laura: Tengo 7 Margaritas y 8 Rosas, ¿Cuántas tengo en total? ¡15 flores! Aún me faltan 5 para completar mis 2 0 flores, déjame intentar y de seguro las encuentro.

Laura siguió caminando por el parque y fue encontrando otras flores hasta lograr encontrar cinco más y completar las 20 que quería

Colorea a Laura

2ª Misión:

"¿Quién es el hermano mayor?"

Coloca el simbolo < o > según sea el caso

3 ___ 1	1 ___ 3
5 ___ 8	4 ___ 1
7 ___ 2	5 ___ 6
3 ___ 9	3 ___ 8
8 ___ 6	2 ___ 4

2 Misión: "¿Quién es el hermano mayor?"

Escribe los números en las casillas vacias ordenándolos correctamente

Ordena de menor a mayor

34	40	49	44	25	29

Ordena de mayor a menor

89	87	85	84	81	83

Ordena de menor a mayor

11	17	14	90	80	94

Ordena de mayor a menor

64	63	77	72	81	80

28 Misión:

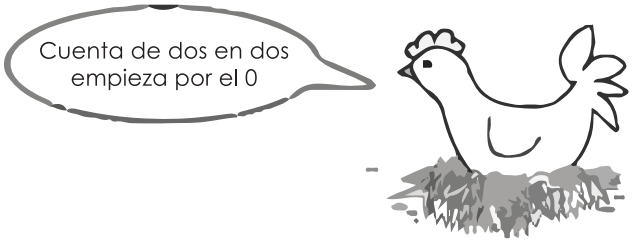

"De dos en dos"

Cuenta de dos en dos

0 2 6

16

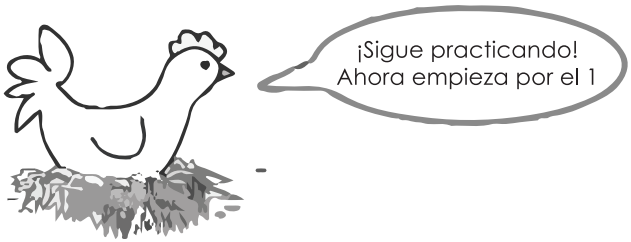

1 3 9

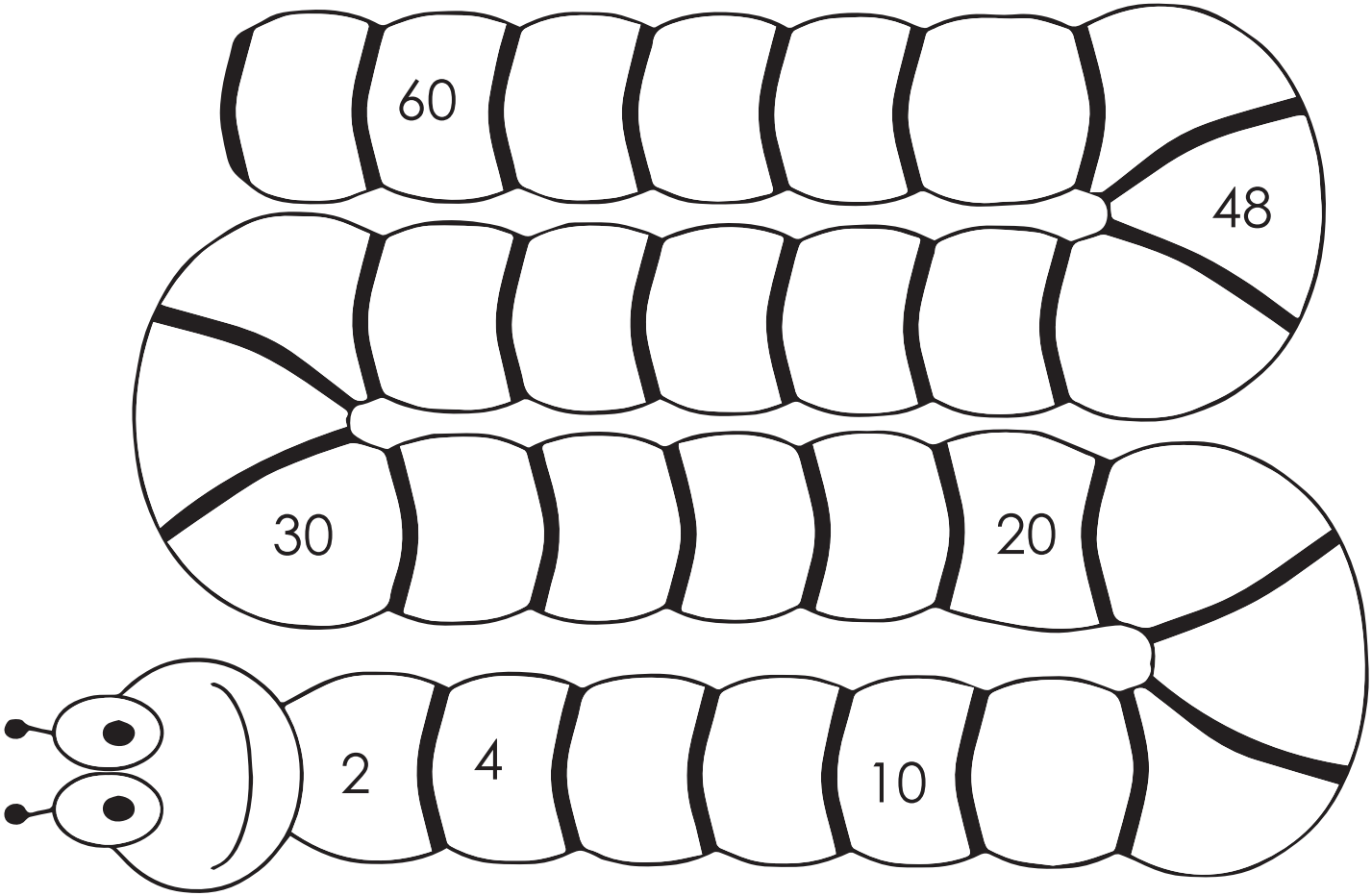

Cuenta de dos en dos

2ª Misión:

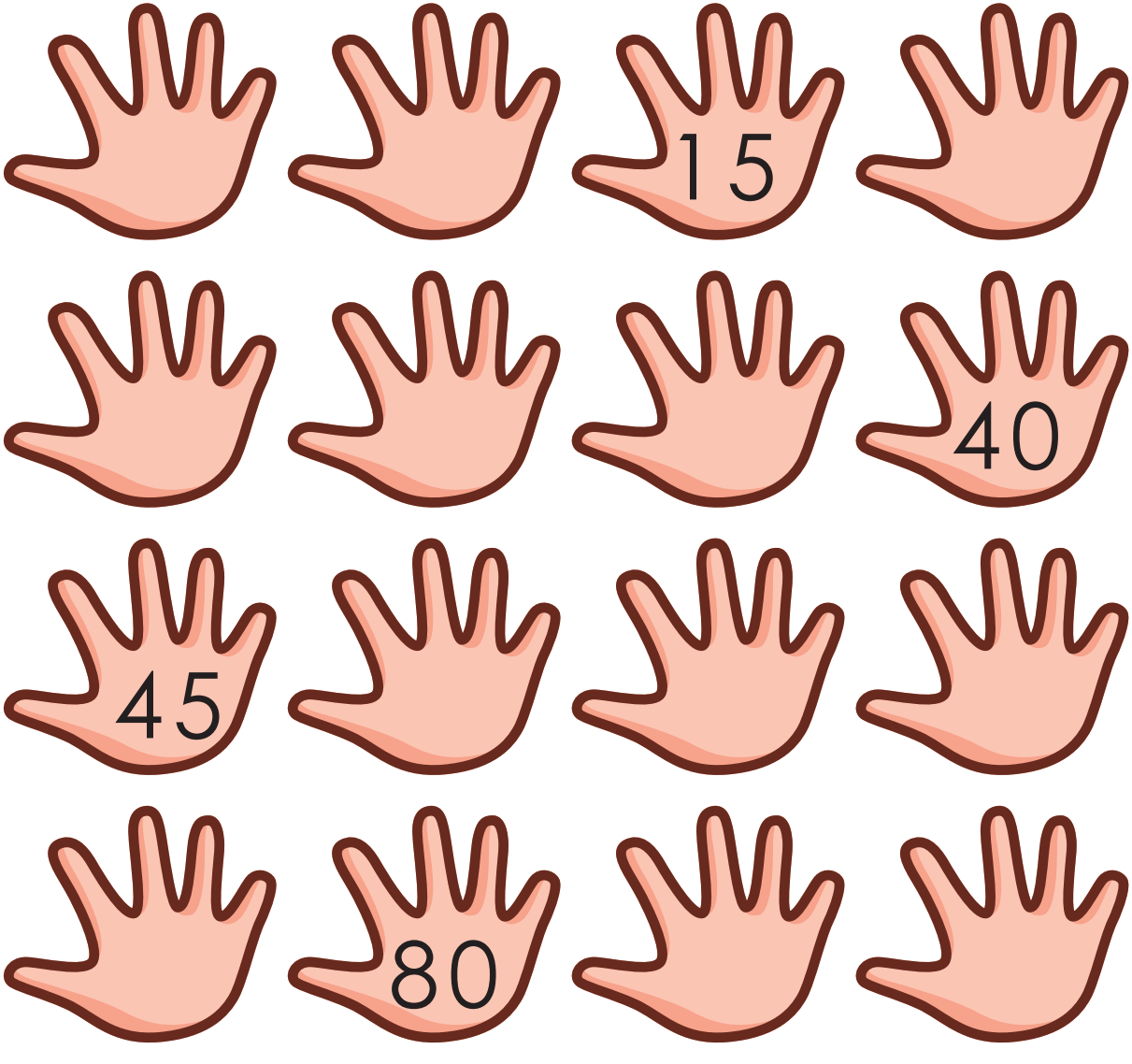

"Choca los 5"

Completa los números que faltan contando de 5 en 5

5				25
		40		
			70	
			95	

Completa los números que faltan contando de 5 en 5

30 Misión:

"Un pasito para adelante y otro para atrás"

Completa los números que faltan en cada fila

16	15	14		12	11		9
18		16	15		13	12	
20	19		17	16		14	
19	18	17		15	14		12
17	16		14		12		10
15		13	12		10		8

30 Misión: "Un pasito para adelante y otro para atrás"

Completa con los sadecuados
"-" si es resta o "+" si es suma

6 ☐ 3 = 9

8 ☐ 6 = 2

2 ☐ 5 = 7

3 ☐ 7 = 10

10 ☐ 4 = 6

9 ☐ 5 = 4

4 ☐ 1 = 5

8 ☐ 1 = 9

7 ☐ 3 = 4

5 ☐ 2 = 3

31 Misión:

"¿Quién comió maíz?"

Realiza las siguientes restas

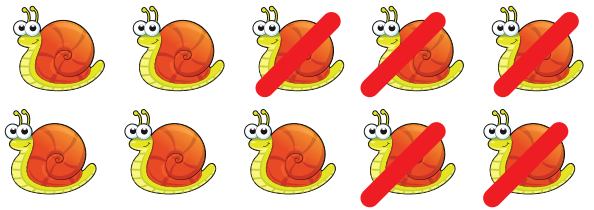

10 – 5 = 5

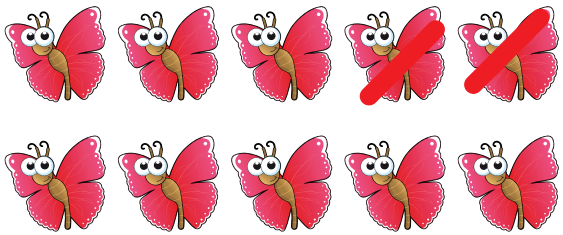

____ – ____ = ____

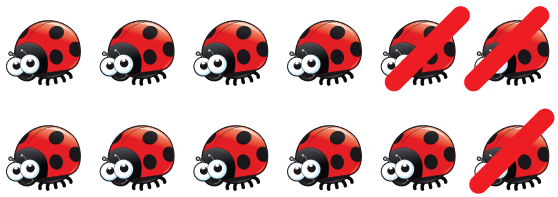

____ – ____ = ____

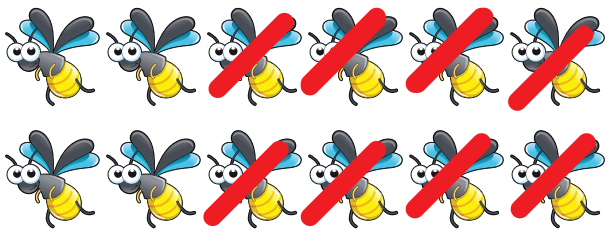

____ – ____ = ____

Realiza las siguientes restas

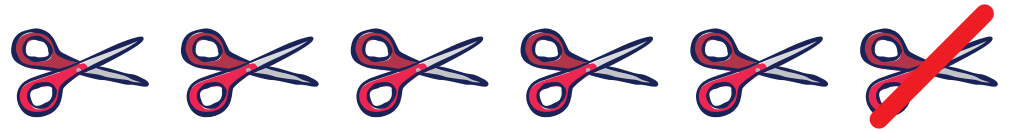

6 – 1 = 5

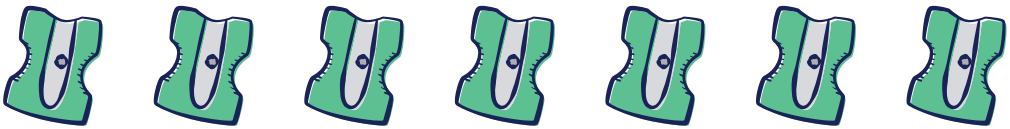

7 – 5 = ____

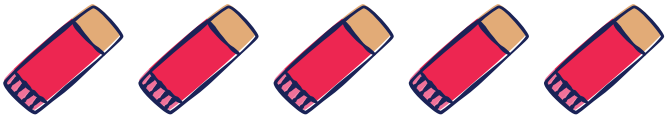

5 – 3 = ____

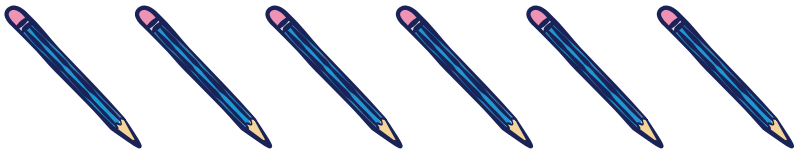

6 – 4 = ____

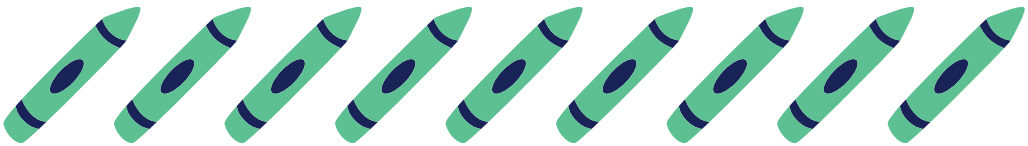

9 – 6 = ____

32 Misión:

"¿Plana o Tridimensional?"

Une cada figura según corresponda

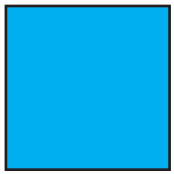

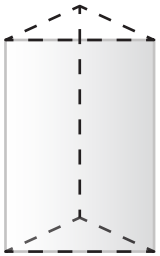

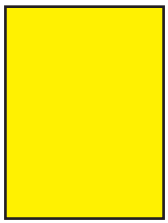

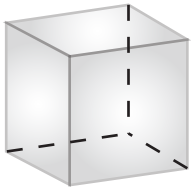

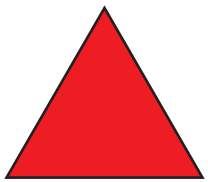

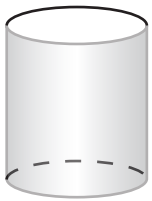

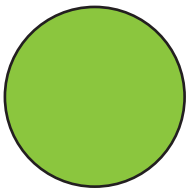

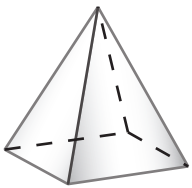

Une cada figura según corresponda

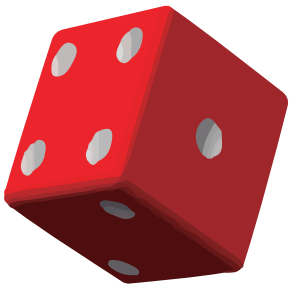

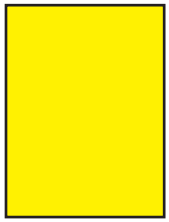

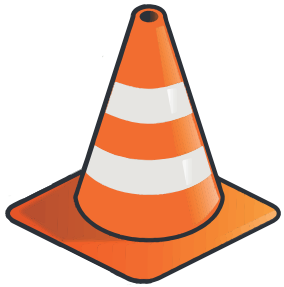

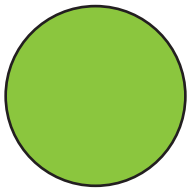

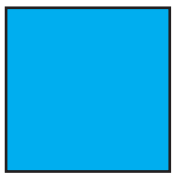

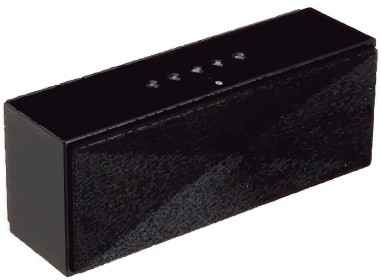

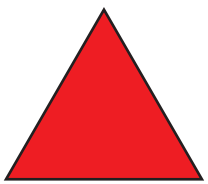

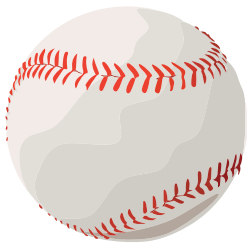

33 Misión:

"¿Qué pasó primero?"

Ordena cronológicamente la historia

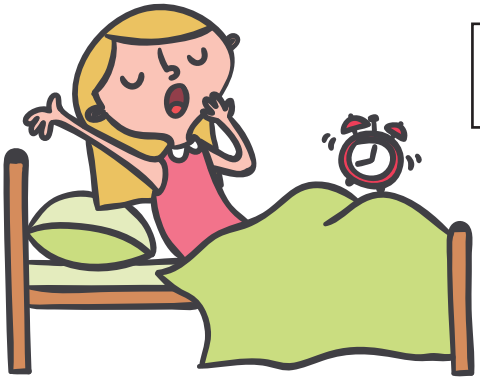

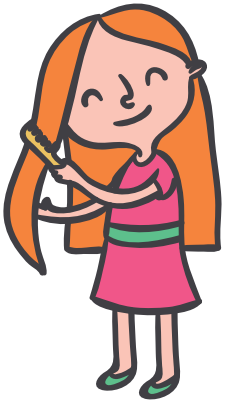

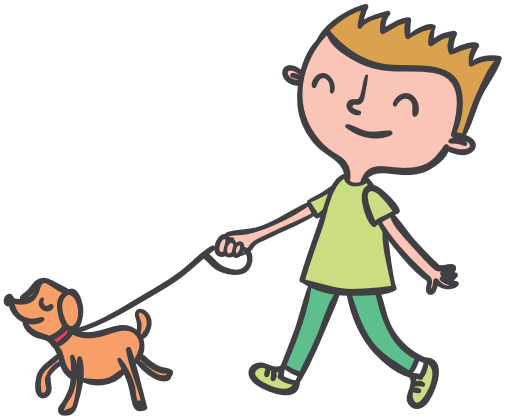

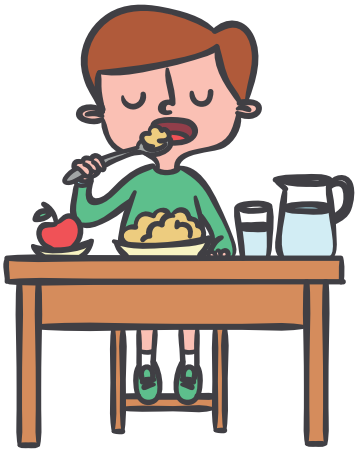

Ordena cronológicamente la historia

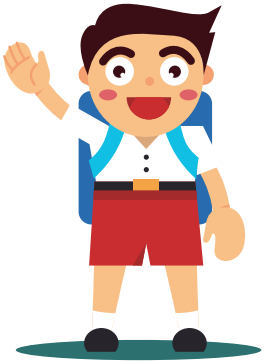

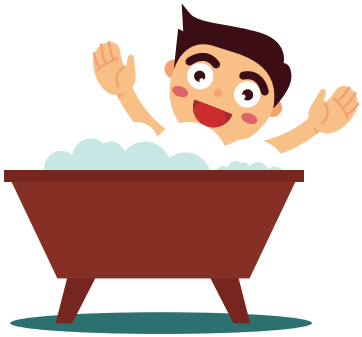

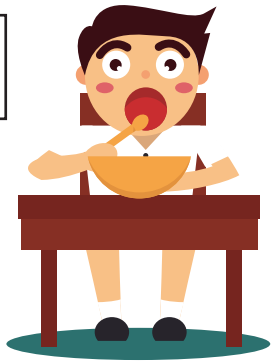

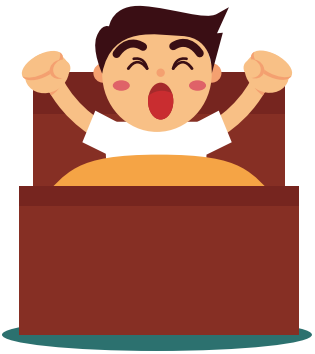

34 Misión:

"¿Qué puedo formar?"

Colorea el pato formado con un tangram

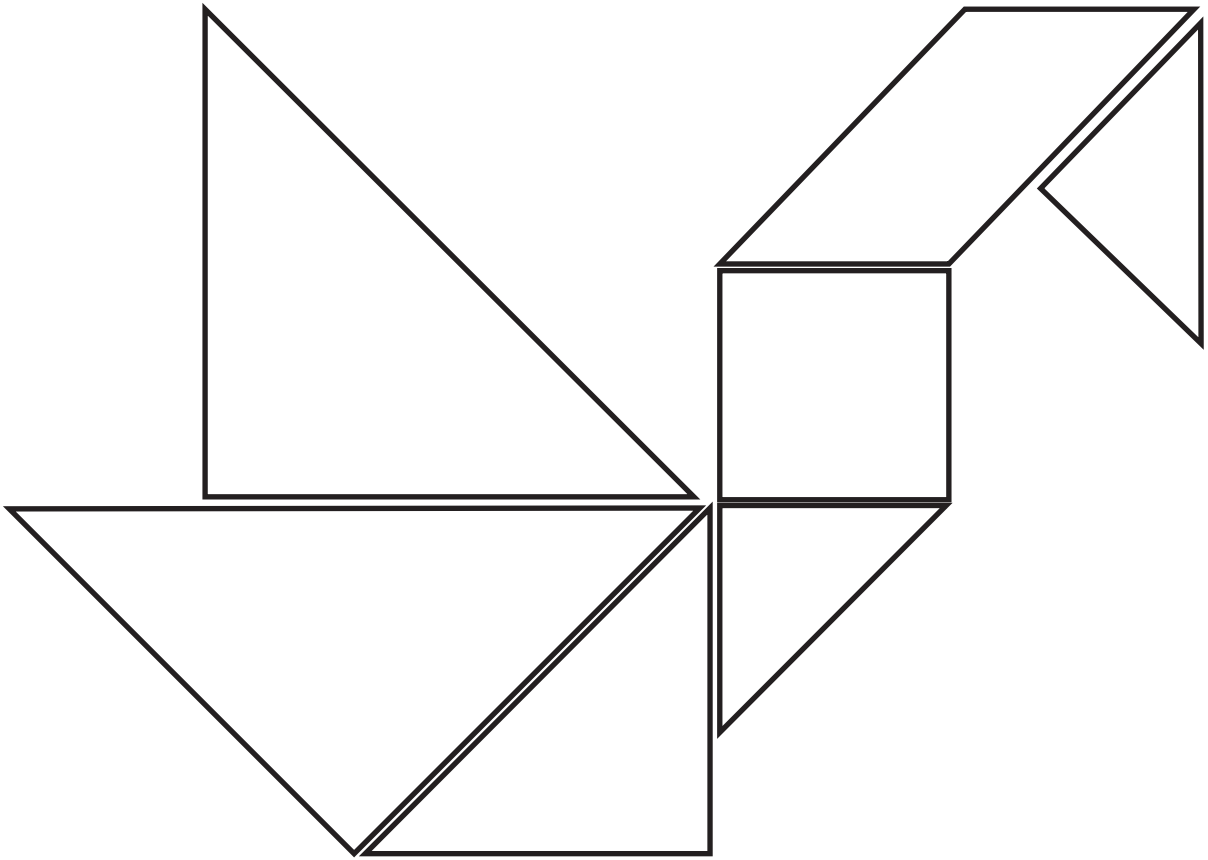

Colorea el gato formado con un tangram

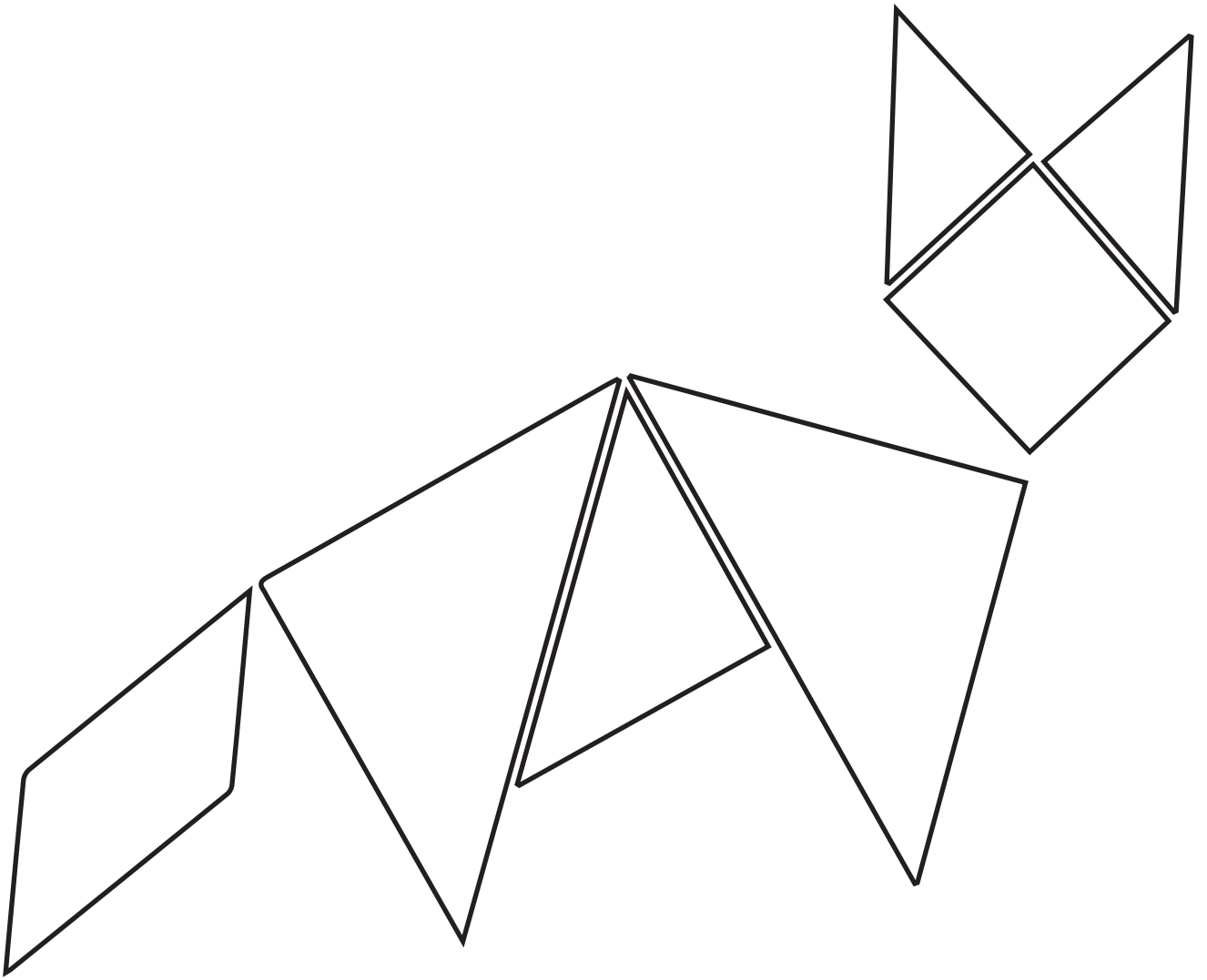

35 Misión:
"¿Qué día es hoy?"

Completa escribiendo cuál es el día de ayer
cuál es el día de mañana

Ayer	Hoy	Mañana
	Miércoles	
	Lunes	
	Jueves	
	Martes	
	Domingo	
	Sábado	
	Viernes	

Organiza las letras correctamente
y forma los días de la semana

AOSABD

NESLU

ESMORCILE

NSEIERV

DNOIOGM

EEUSJV

SMTARE

36 Misión:
"Contemos hasta el 100"

1		3	4	5			8		10
11			14		16	17		19	
	22	23		25		27			30
31			34		36		38	39	
				45				49	
51		53	4		56		58		60
	62		64	65		67	68		
71	72	73			76			79	80
		83		85		87		89	
91	92		94		96		98		100

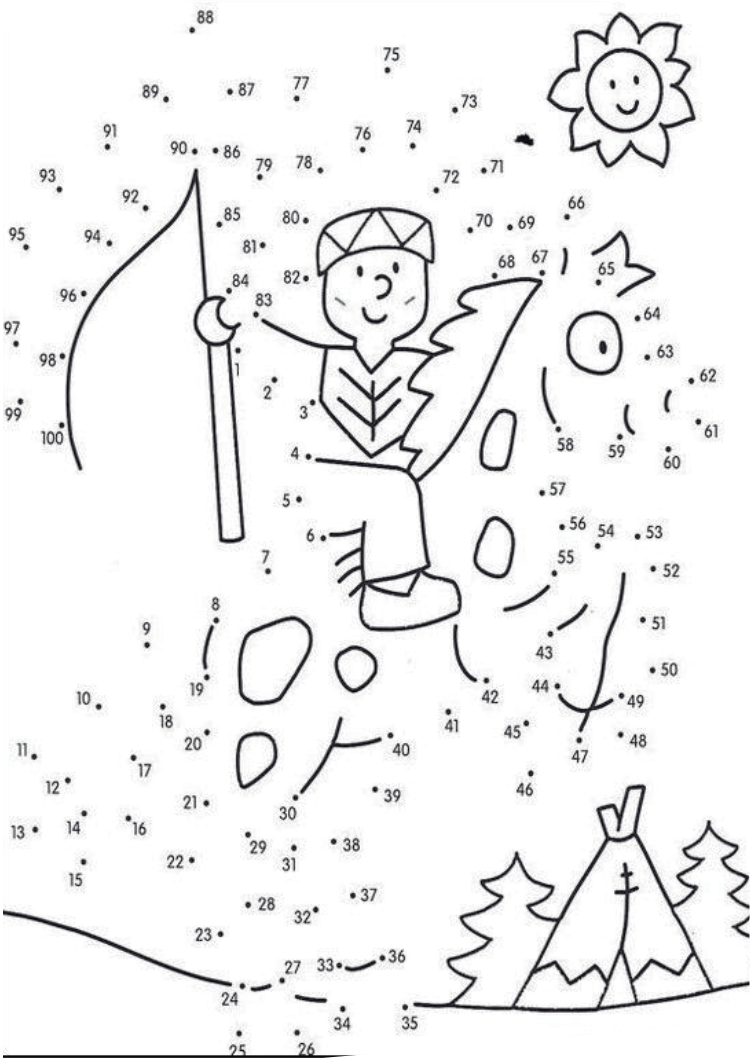

Une los puntos hasta formar la imagen

37 Misión: "Espías de Números"

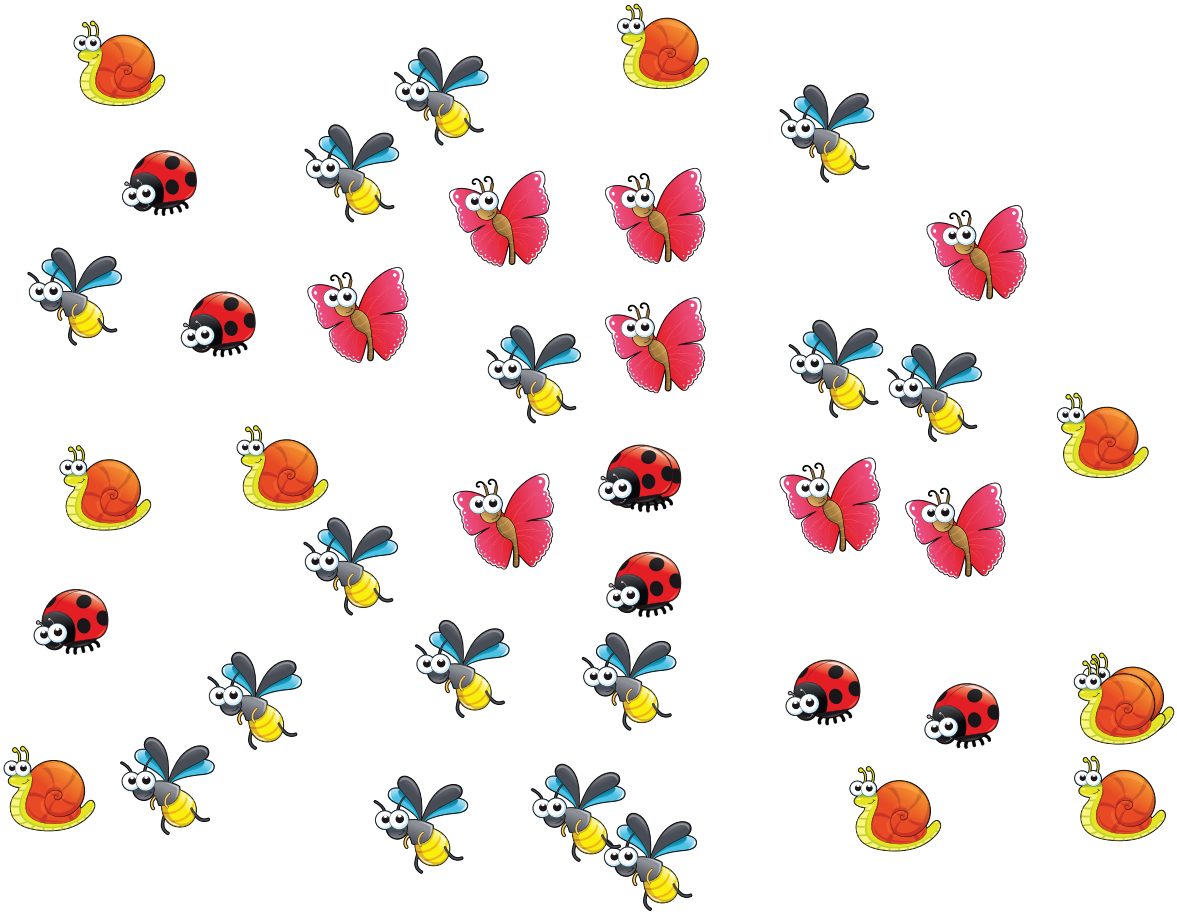

Cuenta y anota

Abejas	Mariposas	Mariquitas	Caracoles

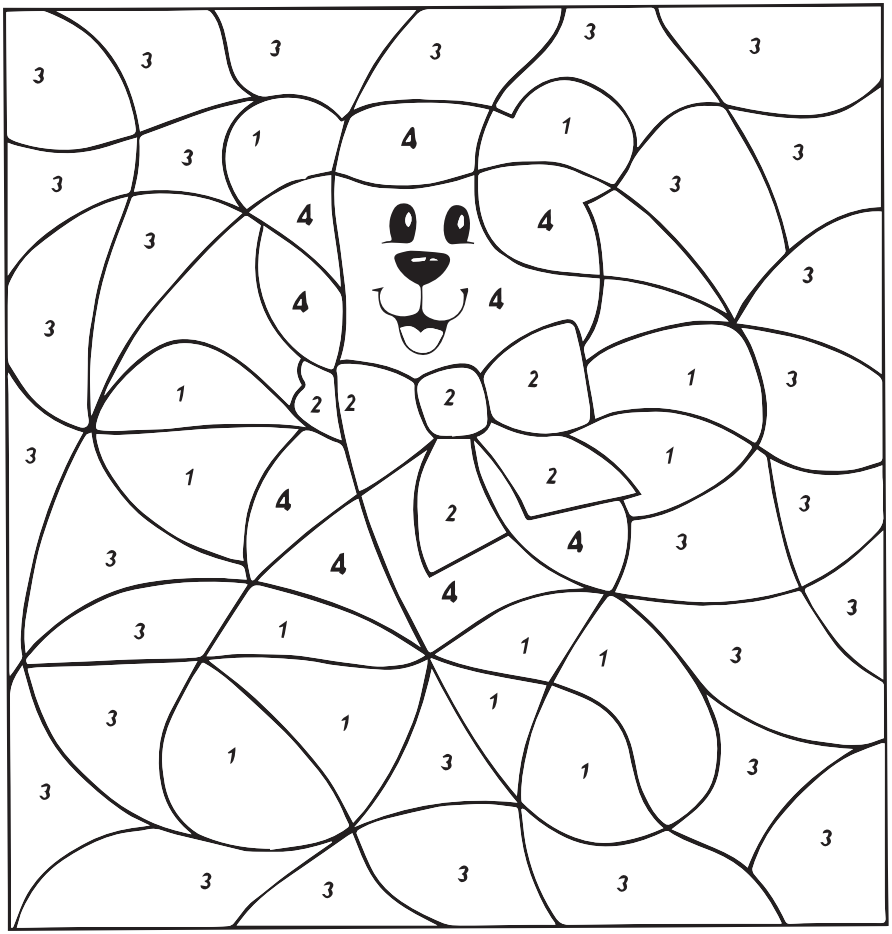

Colorea segundo los nùmeros indicados

1 - Amarillo 2 - Rojo 3 - Verde 4 - Marrón

38 Misión:
"¿Cuántas decenas y unidades?"

Cuenta y anota

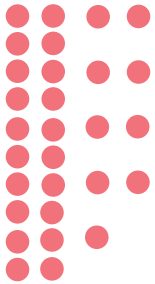

Decena	Unidad

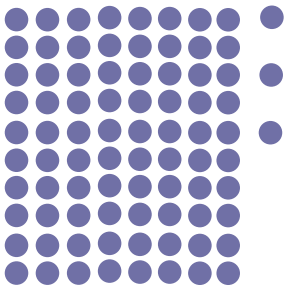

Decena	Unidad

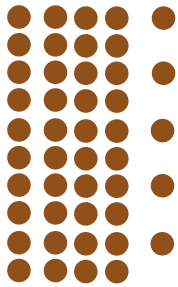

Decena	Unidad

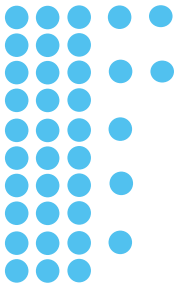

Decena	Unidad

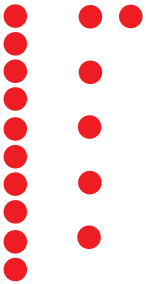

Cuenta y anota

Decena	Unidad

Decena	Unidad

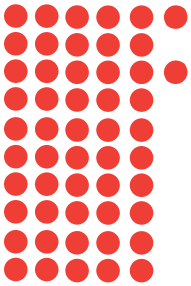

Decena	Unidad

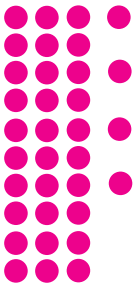

Decena	Unidad

39 Misión:
"Domino Divertido"

Cuenta y anota

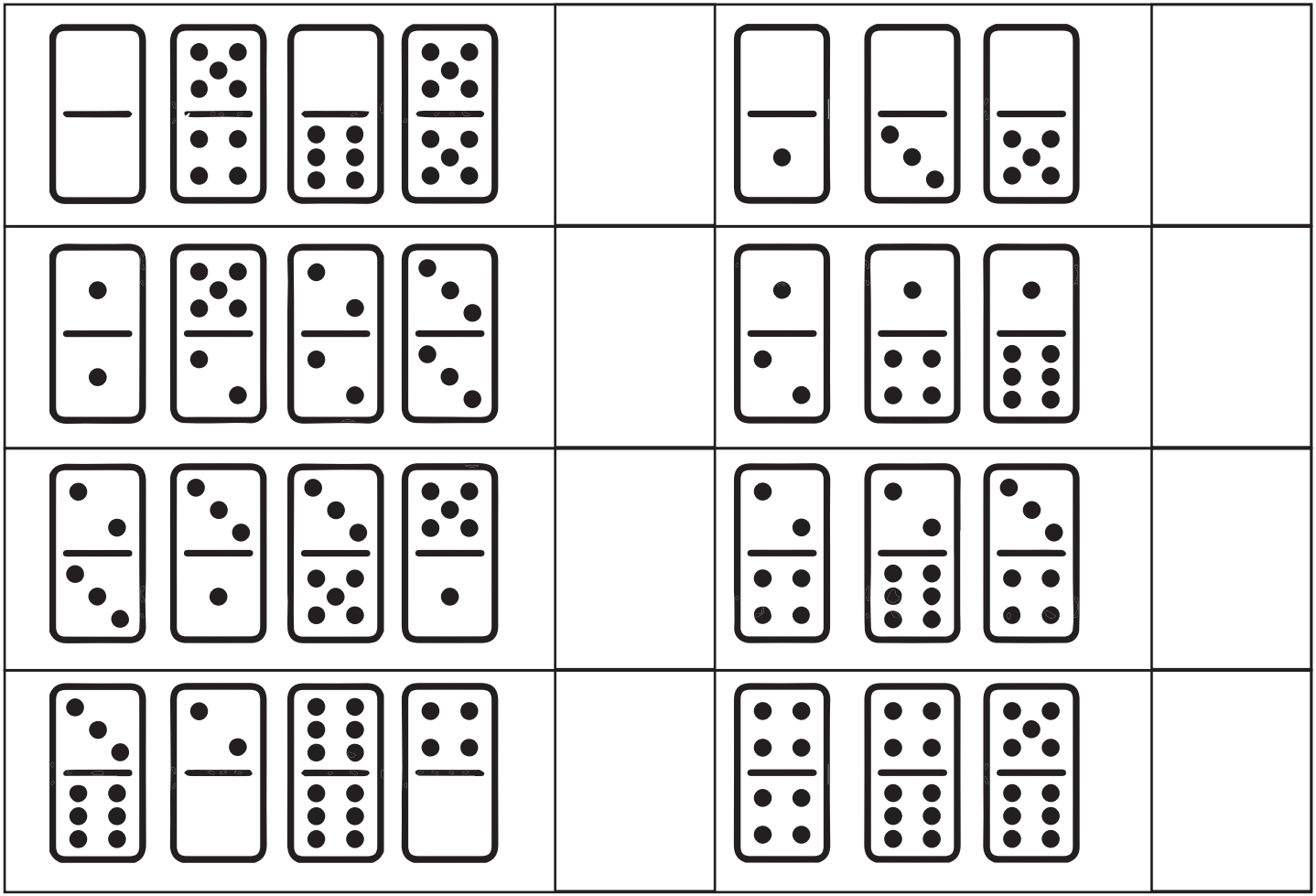

Une los números con el dominó correspondiente

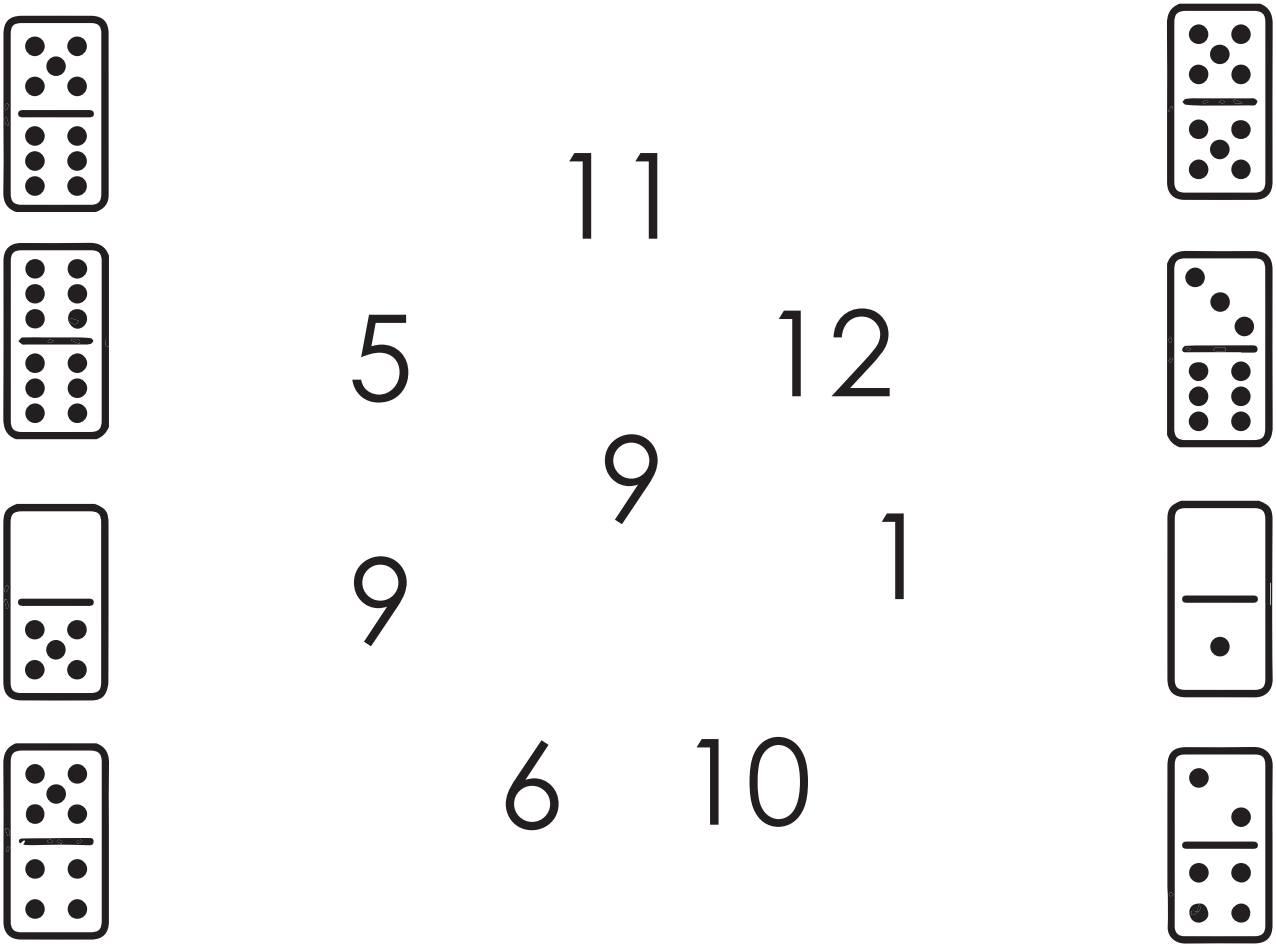

40 Misión:
"¿Verdadero o Falso?"

Encierra en un círculo las sumas correctas

9+9=18	14+6=20
4+8=11	10+9=16
5+13=22	15+4=19
6+9=15	12+5=12
12+6=18	13+6=11
11+9=18	16+3=19
8+9=17	18+2=20
15+3=30	9+8=15
14+6=20	14+5=19

Encierra en un círculo las restas correctas

9-8=20	14-6=20
4-2= 2	10-9= 1
8-5=14	15-4=11
16-4=11	12-5=12
15-5=10	13-6=11
16-13= 3	16-3=13
14-5= 9	18-2=16
5-3=18	9-8= 1
4-4=11	14-5=19